💜 جزوه کامل ریاضی
هفتم به همراه نمونه
سوالات از هر فصل 💜

❤️ قسمت اول : جزوه
مربوط به هر فصل ❤️

💙 قسمت دوم : نمونه
سوالات هر فصل 💙

@GamBeGam_Dasi

قسمت اول :

🌳 جزوه به همراه
تمامی نکات مربوط به
هر فصل 🌳

@GamBeGam_Darsi

فصل اول : راهبردهای حل مسئله

۱ – راهبرد رسم شکل :

کشیدن یک شکل مناسب می تواند به حلّ مسئله کمک کند یا به طور کامل آن را حل کند ؛ به طوری که نیازی به نوشتن عملیات و محاسبه نباشد . گاهی ممکن است شکل را فقط تصور کنید و آن را رسم نکنید . منظور از رسم شکل ، نقّاشی نیست ؛ بلکه میتوانید برای این کار شکل های ساده بکشید.

مثال : قورباغه ای می خواهد از یک دیوار عمودی بالا برود . او با هر جهش **۳** متر بالا می رود و هر بار **۲** متر سُر می خورد و پایین می آید .اگر ارتفاع دیوار ۹ متر باشد ، او با چند جهش به بالای دیوار می رسد؟

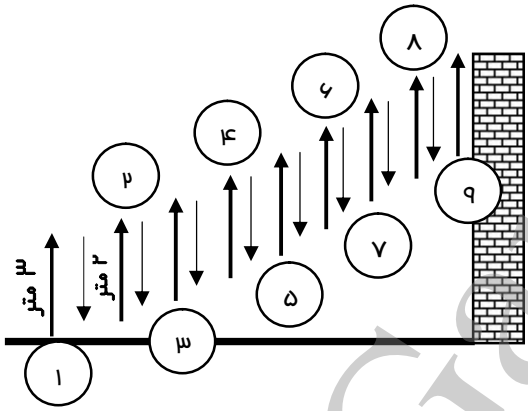

همانطور که در شکل پیداست با نهمین پرش به بالای دیوار میرسد .

۲ – راهبرد الگوسازی (تفکّر نظام دار) :

برای حلّ بعضی از مسئله ها باید همهٔ حالت های ممکن را بنویسید . برای اینکه هیچ حالتی از قلم نیفتد ، لازم است آنها را با نظم، الگو و ترتیبی مشخص بنویسید . الگوسازی به شما کمک میکند تا مطمئن شوید همهٔ حالت ها را نوشته اید. بنابراین در مسئله هایی که لازم است همهٔ جواب ها و پاسخ های ممکن را بنویسید ، می توانید از این راهبرد استفاده کنید . با توجّه به نظم و ترتیبی که می سازید، به این راهبرد تفکّر نظام دار نیز می گویند.

مثال : دو عدد طبیعی پیدا کنید که حاصل ضرب آنها **۲۴** و حاصل جمع آنهاکمترین مقدار باشد .جدول را با یک نظم و ترتیب کامل کنید.

حاصل جمع	دومین عدد	اولین عدد
۲۵	۲۴	۱
۲۴	۱۲	۲
۱۱	۸	۳
۱۰	۶	۴

جواب سطر رنگی می باشد .

۳ – راهبرد حذف حالت های نامطلوب :

به شرایط و اطّلاعات مسئله توجه کنید و حالت های نامطلوب و نادرست را کنار بگذارید ؛ آنگاه پاسخ مسئله یا همان حالت های مطلوب به دست می آیند . برای پیداکردن تمام حالت های ممکن می توانید از راهبرد الگوسازی استفاده کنید . ابتدا فهرستی از تمام حالت ها به دست آورید؛ سپس با توجّه به شرایط گفته شده در مسئله ، حالت های نامطلوب را حذف کنید.

@GamBeGam_Darsi

مثال : مجموع سنّ سه نفر **۱۴** سال و حاصل ضرب سنّ آنها **۷۰** است. سنّ بزرگ ترین نفر چقدر است؟

حاصل ضرب	مجموع	سن بزرگتر	نقر دومی	نفر اولی
۷۰	۱۴	۸	۴	۲
۷۰	۱۴	۷	۴	۳
۷۰	۱۴	۷	۵	۲

٤ – راهبرد الگویابی :

در ریاضی با دو نوع الگوی عددی یا هندسی روبه رو می شویم . کشف الگو ، رابطه و نظم موجود در بین دنباله های عددی یا هندسی کمک می کند تا بتوانید خواستهٔ مسئله را به دست آورید. این راهبرد در مسئله هایی کاربرد دارد که بین شکل ها یا عددها ، الگو و رابطهٔ خاصی وجود داشته باشد.

مثال : سه عدد بعدی الگوی زیر را بنویسید. رابطهٔ بین عددها را توضیح دهید.

و و و ۱۶ و ۹ و ۴ و ۱

اگر با دقت به اعداداین الگو توجه کنیم ، متوجه میشویم که همگی آنها مجذور شده اند . (به توان ۲ رسیده اند)

پس مجذورهای بعدی را به سادگی می نویسیم .

۴۹ و ۳۶ و ۲۵ و ۱۶ و ۹ و ۴ و ۱

۵ – راهبرد حدس و آزمایش :

ممکن است حلّ یک مسئله ، روش و راه حلّ مستقیمی نداشته باشد یا راه رسیدن به جواب آن طولانی و دشوار باشد . شما می توانید با یک روش منطقی و منظّم پاسخ احتمالی مسئله را حدس بزنید؛ سپس با توجه به شرایط گفته شده در مسئله ، حدس خود را بررسی کنید و با توجّه به نتیجهٔ به دست آمده حدس بعدی را بزنید تا کم کم به پاسخ مسئله نزدیک شوید . برای نشان دادن حدس ها و آزمایش های خود راه حل مناسبی پیدا کنید.

مثال : **۲۰** دستگاه دوچرخه و سه چرخه در یک پارکینگ وجود دارد . اگر تعداد کلّ چرخ های آنها **۴۵** عدد باشد ، چند دوچرخه و چند سه چرخه در پارکینگ وجود دارد؟

بررسی و آزمایش	سه چرخه ها	دو چرخه ها
۲۰ + ۳۰ = ۵۰	۱۰	۱۰
۲۲ + ۲۷ = ۵۴	۹	۱۱
۲۶ + ۲۱ = ۴۷	۷	۱۳
۳۰ + ۱۵ = ۴۵	۵	۱۵

۶ – راهبرد زیرمسئله :

مسئلهٔ پیچیده و چند مرحله ای را به چند مسئلهٔ ساده تبدیل کنید . فهرستی از این زیرمسئله ها را درست کنید؛ سپس به ترتیب به آنها پاسخ دهید .اگر ترتیب زیرمسئله ها را درست تشخیص داده باشید ، حلّ هر زیرمسئله به حلّ مسئلهٔ بعدی کمک می کند تا در نهایت به خواستهٔ اصلی مسئله برسید.

@GamBeGam_Darsi

مثال : پس انداز هفتگی محمد، **۳۰۰۰** تومان است .اوحساب کرد **۵** هفته پس انداز او، نصف قیمت کیفی است که دوست دارد بخرد. قیمت کیف چقدر است؟

الف) پس انداز ۵ هفته چقدر می شود؟ ۳۰۰۰ × ۵ = ۱۵ ۰۰۰

ب) اگر این عدد نصف قیمت کیف باشد، قیمت کیف چقدر است؟ ۱۵ ۰۰۰ × ۲ = ۳۰۰۰۰

۷ - راهبرد حل مسئلهٔ ساده تر :

برای حلّ بعضی از مسئله ها ، ابتدا مسئله ای ساده تر را که با مسئلهٔ اصلی در ارتباط است ، حل میکنیم .سپس بااستفاده از نتیجه و پاسخ مسئلهٔ ساده شده ، جواب مسئلهٔ اصلی را به دست می آوریم . برای ساده کردن مسئله می توان از عددهای تقریبی یا عددهای کوچک تر استفاده کرد . برای نتیجه گیری و پیدا کردن پاسخ مسئلهٔ اصلی از راهبرد الگویابی استفاده می کنیم و الگوی کشف شده در مسئلهٔ ساده را به مسئلهٔ اصلی مرتبط می کنیم.

مثال : قطر خورشید **۱۳۹۲۵۳۰** کیلومتر وقطر کره زمین **۱۲۷۵۶/۶** کیلومتر است . قطر خورشید تقریباً چند برابر قطر زمین است؟

برای ساده شدن مسئله بهتر است از عددهای تقریبی استفاده کنید. خلاصهٔ مسئله ساده شده را بنویسید و پاسخ دهید.

۱۳۹۲۵۳۰ ≃ ۱۰۰۰,۰۰۰

۱۲۷۵۶/۶ ≃ ۱۰ , ۰۰۰

۱۰۰۰,۰۰۰ ÷ ۱۰ , ۰۰۰ = ۱۰۰

۱۳۹۲۵۳۰ ÷ ۱۲۷۵۶/۶ ≃ ۱۰۰

۸ - راهبرد روش های نمادین :

بسیاری از مسئله ها را می توانیم به کمک نمادهای جبری به یک معادله تبدیل کنیم. از فصل سوم به بعد می توانید از این راهبرد نیز برای حلّ مسئله استفاده کنید . در بعضی از مسئله ها هم می توانیم از مدل سازی هندسی استفاده کنیم.
تبدیل مسئله به یک شکل هندسی و حلّ هندسی آن نیز نوعی روش نمادین یا مدل سازی به شمار میرود.

مثال : احمد **۳۰۰۰۰** تومان پول داشت . او **۴** دفتر خرید و **۲۰۰۰** تومان برایش باقی ماند. قیمت هر دفتر چقدر است؟

متن این سؤال را می توانید با تساوی زیر نشان دهید .

۴ × □ + ۲۰۰۰ = ۳۰۰۰۰

که مربع نشان دهندهٔ تعداد دفتر هاست .

اکنون می توانید عددی را که باید در مربع قرار گیرد، حدس بزنید و آزمایش کنید.

۴ × $\boxed{۷۰۰۰}$ + ۲۰۰۰ = ۳۰۰۰۰

@GamBeGam_Darsi

فصل دوم عددهای صحیح

عددهای علامت دار :

در ریاضیّات برای ساده و مختصر کردن بیان عدد های علامت دار از علامت های + و - استفاده میکنیم.

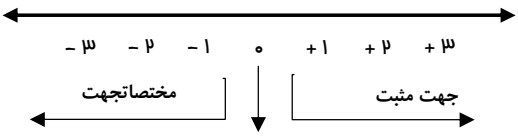

برای تعیین علامت عدد ها نیاز داریم که محلّ مبدأ و واحد اندازه گیری و همچنین جهت های مثبت و منفی را قرارداد کنیم و براساس آن ، عدد ها را علامت دار کنیم.

برای یکی شدن قرارداد ها سمت راست را روی محور **مثبت** و سمت چپ را منفی در نظر میگیرند.

هر یک از عددهای ... و ۳+ و ۲+ و ۱+ و ۰ و ۱− و ۲− و ۳− و ... را عدد های صحیح می نامیم.

"عدد صفر نه مثبت است و نه منفی."

هرچه به سمت مثبت پیش می رویم، عدد ها بزرگتر می شوند . بنابراین می توان نوشت : ۱+ > ۱−

قرینه اعداد صحیح :

قرینهٔ هر عدد منفی عددی مثبت و قرینهٔ هر عدد مثبت عددی منفی است .

* قرینهٔ صفر هم خود صفر است.
* برای نمایش قرینهٔ هر عدد از نماد (−) درسمت چپ آن عدد استفاده می کنیم.

قرینهٔ (۸+) = −(۸+) = −۸

قرینهٔ (۵−) = −(۵−) = +۵

* قرینهٔ هر عدد صحیح را می توان با تغییر علامت آن عدد به دست آورد .
* قرینهٔ ، قرینهٔ هر عدد صحیح ، مساوی خودش است .

−[−(۳−)] = −۳

−[−(۶+)] = +۶

* عددهای صحیح مثبت همان عددهای طبیعی اند، برای مثال می توان نوشت: **۶ = ۶+ یا ۳ = ۳+**
* عددهای صحیح شامل عددهای صحیح مثبت ، صفر و عددهای صحیح منفی می شوند.
* جمع هر عدد صحیح با قرینه اش برابر صفر می شود.

۷ − ۷ = ۷ + (−۷) = ۰

* جمع هر عدد صحیح با صفر برابر خودش می شود.

(−۹) + ۰ = (−۹) یا ۴ + ۰ = ۴

* هر عدد صحیحِ مثبت از هر عدد صحیحِ منفی بزرگتر است.
* همهٔ عددهای صحیحِ مثبت ازصفر بزرگ ترند.
* همهٔ عددهای صحیح منفی از صفرکوچکتر هستند.

حرکت روی محور عددهای صحیح :

شامل دو بخش زیر است ؛

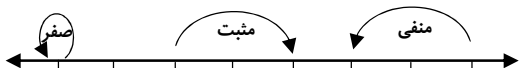

الف) جهت : حرکت به سمت راست مثبت + ، حرکت به سمت چپ منفی − ، درجای خود حرکت ۰ (صفر)

ب) اندازه : به مقدار جابجایی که با عدد نشان داده می شود .

@GamBeGam_Darsi

جمع عددهای صحیح روی محور :

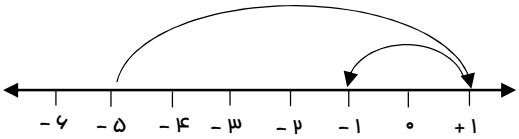

اگر دو یا چند حرکت روی محور پشت سر هم انجام گیرد ، می توان برای این حرکات یک تساوی جمع نوشت ؛

$$(+۶)+(-۲)=(+۴)$$

جمع و تفریق عددهای صحیح (بدون محور) :

باید گام های زیر را به ترتیب انجام داد :

گام اول : مختصر یا ساده نویسی ؛ پرانتزها را حذف کنید .

گام دوم : تعیین علامت ؛ اگر قبل از عددی بیش از یک علامت وجود داشت ، باید به کمک عمل ضرب آنها را به یک علامت تبدیل کنید .

$$+(\overset{-}{-}۲) \quad \text{یا} \quad -(\overset{+}{-}۷)$$

برای این کار از جدول داده شده کمک بگیرید :

×	+	−
+	+	−
−	−	+

گام سوم : تعیین علامت حاصل ؛ پس از مختصر نویسی و تعیین علامت عددهای صحیح نوبت به یافتن علامت جواب (حاصل) می باشد .

اگر هر دو علامت یک جور بود ، یک علامت را برای جواب قرار داده و عددها را جمع می کنیم ؛

$$۸-(\overset{-}{+}۷)=۸-۷=+۱$$

$$(-۱۲)+(-۷)=-۱۲-۷=-۱۹$$

اگر علامت ها یک جور نبود ، علامت عدد ظاهراً بزرگتر را برای جواب قرارداده و عددها را از هم کم میکنیم .

$$۸-(\overset{+}{-}۷)=۸+۷=+۱۵$$

$$(-۱۸)+(+۱۱)=-۱۸+۱۱=-۷$$

جمع و تفریق عددهای صحیح (به روش ارزش مکانی) :

در این روش هر عدد را به همراه علامتش در جدول ارزش مکانی نوشته ، با تبدیل آن به یک عبارت ، حاصل را به دست می آوریم ؛ $-۱۵+۶۱-۳۸$

یکان	دهگان
−۵	−۱۰
+۱	+۶۰
−۸	−۳۰
−۱۲	+۲۰

$$۲۰-۱۲=۸$$

ضرب عددهای صحیح به کمک محور :

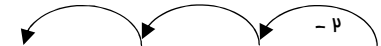

از دستور زیر می توان به سادگی به پاسخ رسید .

حاصل ضرب = تعداد بردارها × اندازهٔ یک بردار

$$(-۲)\times۳=-۶$$

@GamBeGam_Darsi

ضرب و تقسیم عددهای صحیح :

برای ضرب و تقسیم عددهای صحیح نیز باید دو گام زیر را به ترتیب انجام داد :

گام اول : تعیین علامت حاصل ؛ اگر علامت ها یک جور بود ، علامت حاصل مثبت + و اگر ناجور بود ، علامت حاصل منفی − خواهد شد .

گام دوم : بدست آوردن جواب ؛ پس از تعیین علامت ، عددها را در هم ضرب یا بر هم تقسیم کنید .

$(-۱۸) \div (+۳) = -۶$

عبارت های ترکیبی :

در حل این عبارت ها ابتدا پرانتز (کروشه) را محاسبه و سپس با توجه به علامت بین عددها ، حاصل را به دست می آوریم .
اگر دریک عبارت ترکیبی پرانتز (کروشه) وجود نداشت ، طبق اولویت علامت ها از سمت چپ ؛ یعنی ضرب ، تقسیم ، جمع و تفریق را انجام دهید .

$$-۱۱\underbrace{(+۹ \times ۲)}_{+۱۸} - ۵\underbrace{(-۴ \div (-۲))}_{+۲} = ۷ - ۵ + ۲ = ۴$$

حل مسایل به کمک عددهای صحیح :

گروه اول : اگر در مسئله ای اختلاف یا فاصله ، مانند سردتر ، گرمتر و . . . ، خواسته شد ، از دستور زیر استفاده کنید ؛

عدد کوچکتر − عدد بزرگتر = اختلاف

مثال : دمای هوای تهران **۲۸** درجه بالای صفر است. اردبیل **۸** درجه زیر صفر است . اختلاف دمای هوای دو شهر چند درجه است؟

$(+۲۸) - (-۸) = ۲۸ + ۸ = ۳۶$

گروه دوم : اگر در مسئله ای میانگین عددها خواسته شد ، ابتدا عددها را با هم جمع و سپس حاصل را بر تعداد آنها تقسیم کنید .

مثال : دمای هوا در تبریز دو درجه زیر صفر و دمای اردبیل **۳** برابر آن است . میانگین دمای این دو شهر چند درجه است؟

$(-۲) \times ۳ = -۶$
$(-۶) + (-۲) = -۶ - ۲ = -۸$
$-۸ \div ۲ = -۴$

گروه سوم : اگر در مسئله ای هیچ کدام از حالت های قبل وجود نداشت ، بین عددها علامت جمع قرار دهید.

مثال : دمای هوای شهرکرد **۳** درجه زیر صفر است. اردبیل **۸** درجه از شهرکرد سردتر است .دمای هوای شهر اردبیل چند درجه است؟

$(-۳) + (-۸) = -۱۱$

@GamBeGam_Darsi

فصل سوم جبر و معادله

الگو : به رابطه ای منظم بین تعداد بی شمار عدد یا شکل گفته می شود .
به منظور درک بهتر الگو ها آنها را گروه های زیر طبقه بندی کرده ایم .

۱ – الگو های عددی و جملهٔ n ام : در این الگوها با توجه به رابطه ای که بین اعداد وجود دارد ، می توان به جملهٔ **n** ام رسید .

مثال : جملهٔ **n** ام الگوی عددی زیر را نوشته و جملهٔ بیستم آن را حساب کنید . **۱ , ۳ , ۵ , . . .**

ملاحظه می شود تفاوت هر جمله با جملهٔ قبلش ۲ میباشد ، پس عدد ۲ در تمامی جمله ها ضرب شده که یک واحد از آنها کم شده است . یعنی جملهٔ **n** ام این الگو می شود ؛ **۲ n – ۱**

جملهٔ بیستم : **۲ (۲۰) – ۱ = ۴۰ – ۱ = ۳۹**

۲ – الگو های شکلی و جملهٔ n ام : در این الگوها با توجه به رابطه ای که بین شکل ها وجود دارد ، می توان به جملهٔ **n** ام و شکل مورد نظر رسید .

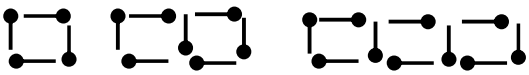

مثال : جملهٔ **n** ام الگوی زیر را یافته و بنویسید شکل دهم این الگو از چند چوب کبریت درست شده است؟

با دقت در شکل ها ملاحظه می شود تفاوت شکل دوم و اول **۳** چوب کبریت می باشد . همچنین تفاوت شکل سوم و دوم نیز ۳ چوب کبریت می باشد . در نتیجه جملهٔ n ام مضربی از عدد **۳** خواهد بود که یک واحد به آن اضافه شده است . پس جملهٔ **n** ام این الگو برابر است با : **۳ n + ۱**

تعداد چوب کبریت های شکل دهم نیز به این صورت محاسبه می شود :

۳ (۱۰) + ۱ = ۳۱

۳ – جملهٔ عمومی مسئله ها : در این الگوها ابتدا هزینهٔ ثابت را نوشته و هزینهٔ دیگر را به عنوان ضریب **n** در نظر گرفته و به آن اضافه می کنیم .

مثال : یک شرکت حمل بار **۳۰۰۰۰** تومان در ابتدای قرداد و به ازای هر ساعت کار **۴۰۰۰** تومان دریافت میکند . برای n ساعت کار چقدر باید پول پرداخت ؟

۳۰۰۰۰ + ۴۰۰۰n

نوشتن دستور محاسبهٔ محیط و مساحت به صورت جبری : برای این کار باتوجه به دستور رسیدن به محیط و مساحت اشکال مختلف و حروفی که روی اضلاع آن شکل آمده ، عمل میکنیم .

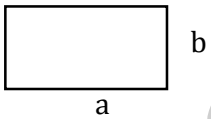

محیط مستطیل = (عرض + طول) × ۲

P مستطیل = (a + b) × ۲

مساحت مستطیل = طول × عرض

S مستطیل = a × b

جملهٔ جبری : کوچکترین بخش از هر عبارت جبری را گویند که شامل دو بخش می باشد ؛

۱ – ضریب عددی : عددی است که در ابتدای هر جملهٔ جبری قرار گرفته است .

۲ – بخش حرفی : حرف یا حروفی است که بعد از ضریب قرار می گیرند .

ضریب عددی ← **–۴ xy** ← بخش حرفی

@GamBeGam_Darsi

❊ برای جلوگیری از اشتباه شدن علامت ضرب با حرف x در یک عبارت جبری ، به جای علامت × از نقطه یا پرانتز و یا از قرار دادن این علامت بطور کلی صرف نظر می کنند . مانند :

$$۳ \times a \times b = ۳ \cdot a \cdot b = ۳(a \cdot b) = ۳ab$$

❊ از نوشتن ضریب ۱ می توان صرف نظر کرد

$$۱ \times a \times b = ab$$

❊ اعداد به تنهایی و بدون حرف ، خود یک جمله ای جبری به حساب می آیند .

چند جمله ای : از کنار هم قرار گرفتن چند یک جمله ای که با علامت های جمع یا تفریق از هم جدا شده اند ، به وجود می آید . مانند :

$۸ + x$ → دو جمله ای

$-b - ۸ + ۷xy + ۲a$ → چهار جمله ای

جمله های متشابه : عبارت های جبری هستند که بخش حرفی آنها مثل هم بوده و تفاوت آن ها در ضرایب عددی آنهاست . مانند :

$$-۴x \ , \ \frac{۱}{۲}x \ , \ ۹x \ , \ \ldots$$

جمع و تفریق در عبارت های جبری : برای این کار فقط می توان جمله های متشابه را با هم جمع یا از هم کم کرد . مانند :

$$-۴x + ۵x - ۲x = (-۴ + ۵ - ۲)x = -۱x = -x$$

ساده کردن عبارت های جبری : برای ساده کردن یک عبارت جبری ، ابتدا عملیاتی که بین جمله ها وجود دارند را انجام داده ، سپس جمله های متشابه را با هم جمع یا از هم کم می کنیم .

❊ اگر هنگام ساده کردن یک عبارت جبری ، جمله ای متشابه نداشت ، آن جمله را بدون تغییر در مراحل بعد می نویسیم .

ضرب عدد در عبارت جبری :

ضرب عدد در یک جمله ای : عدد در ضریب یک جمله ای ضرب می شود . مانند: $-۲ \times (۳x) = -۶x$

ضرب عدد در چند جمله ای : عدد درتک تک ضرایب یک جمله ای ها ضرب می شود . مانند :

$$-۲ \times (-۳x + ۵y) = ۶x - ۱۰y$$

ضرب یک جمله ای در چند جمله ای : ابتدا علامت ها ، بعد ضرایب عددی و سپس حروف در هم ضرب خواهند شد . مانند :

$$۲a \times (-۳x + ۷y) = -۶ax + ۱۴ay$$

مقدار عددی عبارت جبری : برای تعیین این مقدار ، به جای حروف موجود در عبارت ، اعداد داده شده را می نویسیم . مانند :

مقدار عددی عبارت ؛ $m(-۳m + ۱)$ را به ازای $m = -۲$ به دست آورید .

$$(-۲) \times [-۳ \times (-۲) + ۱] = -۲ \times ۷ = -۱۴$$

@GamBeGam_Darsi

معادله: به یک تساوی جبری که به ازای بعضی از عددها به تساوی عددی تبدیل می شود، **معادله** می گویند.

مراحل حل معادله :

گام اول : معلوم ، مجهول کردن ؛ یعنی هر چه متغیر یا مجهول داریم را به یک طرف تساوی و هرچه عدد داریم به طرف دیگر تساوی انتقال دهید . البته توجه داشته باشید در این نقل و انتقال تمام آنچه که منتقل شده اند باید **قرینه** (علامت آنها عوض) شود .

گام دوم : ساده کردن طرفین تساوی ؛ پس از انجام انتقال ، دو طرف تساوی را به ساده ترین صورت در آورید . یعنی اگر جمع یا تفریقی در هر طرف تساوی وجود داشت ، آنها را انجام دهید .

گام آخر : رسیدن به جواب ؛ جمع عددها را مجموع ضرایب تقسیم کنید .

مثال : جواب معادلهٔ زیر را به دست آورید .

$$۴ - ۳x = -۸x - ۶$$

گام اول $\quad -۳x + ۸x = -۶ - ۴$

گام دوم $\quad ۵x = -۱۰$

گام آخر $\quad x = -\frac{۱۰}{۵}$

جواب معادله $\quad x = -۲$

امتحان جواب معادله : برای امتحان درست بودن حل یک معادله ، باید جواب (جوابهای) به دست آمده را در صورت معادله به جای مجهول قرار دهید . اگر دو طرف تساوی یک اندازه شد ، جواب صحیح و معادله درست حل شده است .

حل مسائل به کمک معادله : با تبدیل صورت بسیاری از مسائل به معادله ، می توان با سرعت و دقت به جواب رسید . برای این کار ابتدا خواستهٔ مسئله را با x مشخص کرده و سپس اطلاعات مسئله را به علائم ریاضی تبدیل کنید . به مثال ها توجه نمایید :

مثال ۱ : از دو برابر عددی پنج واحد کم کردیم ، حاصل منفی هفت شد . عدد چیست ؟

عدد مورد نظر را x فرض میکنیم . پس داریم :

عدد مورد نظر = مقدار کم شده - (عدد × ۲)

$$(۲ \times x) - ۵ = -۷$$
$$۲x - ۵ = -۷$$
$$۲x = -۷ + ۵ = -۲$$
$$x = -۲ \div ۲$$
$$x = -۱$$

مثال ۲ : حاصل جمع سه عدد صحیح متوالی **۳۳-** می باشد . آن سه عدد کدامند ؟

با توجه به این که سه عدد متوالی هستند ، پس داریم:

عدد مورد نظر $= x$

عدد کوچک تر $= (x - ۱)$

عدد بزرگ تر $= (x + ۱)$

$$(x - ۱) + x + (x + ۱) = -۳۳$$
$$۳x = -۳۳$$
$$x = -۳۳ \div ۳$$

عدد مورد نظر $\quad x = -۱۱$

عدد بزرگتر $\quad (x + ۱) = -۱۱ + ۱ = -۱۰$

عدد کوچکتر $\quad (x - ۱) = -۱۱ - ۱ = -۱۲$

@GamBeGam_Darsi

فصل چهارم هندسه و استدلال

خط : از کنار هم قرار گرفتن بی شمار نقطه در کنار هم به وجود می آید .

انواع خط :

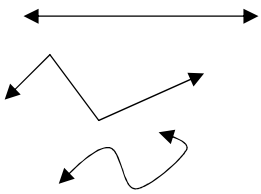

۱ – خط راست :

۲ – خط شکسته :

۳ – خط خمیده (منحنی) :

نام گذاری نقطه و خط :

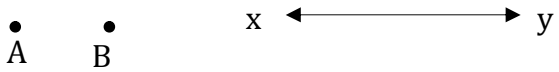

در ریاضیات برای نام گذاری شکل ها از حروف انگلیسی استفاده می کنیم . به طور معمول **نقطه** را با حروف بزرگ انگلیسی نام گذاری می کنیم و برای نام گذاری امتداد **خط** که در شکل با فلش نشان می دهیم از حروف کوچک استفاده می کنیم. مانند :

* از یک نقطه بی شمار خط می گذرد .
* از دو نقطه فقط یک خط راست می گذرد .
* از دو نقطه بی شمار خط خمیده و شکسته می گذرد .

پاره خط :

قسمتی از یک خط که با دو نقطه جدا شده باشد .

طول یا اندازهٔ پاره خط :

طول یک پاره خط را با قراردادن یک پاره خط کوچک در بالای نام آن نمایش می دهیم. برای مثال $\overline{AB}$ یعنی طول پاره خط AB و آن فاصلهٔ بین دو سر پاره خط میباشد که با واحدی به نام سانتیمتر (cm) اندازه گیری می شود .

تعداد **تمام پاره خط های** روی یک خط از این دستور محاسبه می شود $\frac{n(n-1)}{2}$

در این فرمول n تعداد نقطه ها می باشد .

نیم خط :

قسمتی از یک خط که از یک طرف با یک نقطه جدا شده باشد . نیم خط را ابتدا با نام نقطه و سپس نام خط نام گذاری و می خوانند . مانند نیم خط **Ax**

تعداد **تمام نیمخط های** روی یک خط از دستور $2n$ به دست می آید که در آن n تعداد نقطه ها می باشد.

مقایسهٔ پاره خط ها :

پاره خط ها را با توجه به طول آنها با هم مقایسه میکنیم.

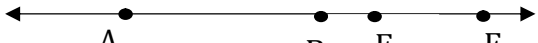

مثلا پاره خط AB بزرگتر از پاره خط EF میباشد . این موضوع را به صورت ریاضی چنین مینویسیم .

$\overline{AB} > \overline{EF}$

@GamBeGam_Darsi

جمع و تفریق پاره خط ها :

در جمع پاره خط ها به دنبال هم و در تفریق ، آنها را روی هم قرار میدهیم . مانند :

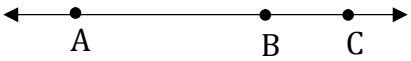

در شکل نقاط A ، B و C روی یک خط قرار دارند. داریم :

نسبت بین پاره خط ها :

با توجه به طول پاره خط ها می توان بین آنها نسبتهای مختلفی به دست آورد . مانند :

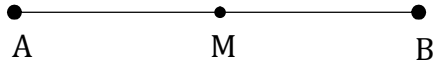

در شکل M وسط پاره خط AB است.

$$\overline{AB} = ۲\ \overline{MB}$$

$$\overline{AM} = \frac{۱}{۲}\ \overline{AB}$$

روابط بین پاره خط ها :

با شناخت رابطهٔ بین چند پاره خط ها ، می توان به رابطه های دیگری رسید . مانند :

$$\left.\begin{array}{l}\overline{AB} = \overline{CD} \\ \overline{AB} > \overline{EF}\end{array}\right\} \Longrightarrow \overline{CD} > \overline{EF}$$

زاویه :

دو نیم خط با رأس مشترک ، زاویه ایجاد می کنند .

نام گذاری زاویه :

۱ - **با حرف رأس** ؛ یک حرف بزرگ انگلیسی

۲ -

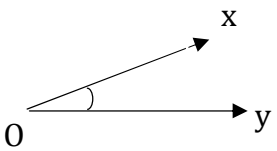

با حرف رأس و دو نیم خط ؛ سه حرف انگلیسی که حرف وسط (همان رأس) حرف بزرگ و حروف کناری (نیم خط ها) حرف کوچک استفاده میشود .مانند :

$x\hat{O}y$ سه حرف

یک حرف)

انواع زاویه :

زاویهٔ تند یا حادّه

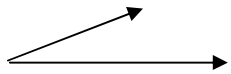

زاویهٔ راست یا قائمه

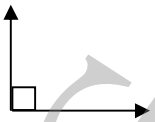

زاویهٔ باز یا منفرجه

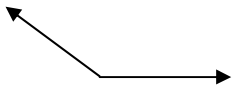

زاویهٔ نیم صفحه یا تخت

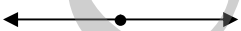

زاویهٔ مقعر یا کاو (از ۱۸۰° تا ۳۶۰°)

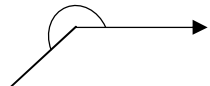

زاویهٔ محدب یا کوژ (کمتر از ۱۸۰°)

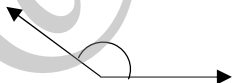

@GamBeGam_Darsi

زاویه های متمم :

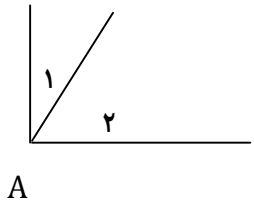

دو زاویه (خواه کنار هم ، خواه جدا از هم) که مجموع آنها ۹۰° شود .

$$\hat{A}_۱ + \hat{A}_۲ = ۹۰^\circ$$

زاویه های مکمل :

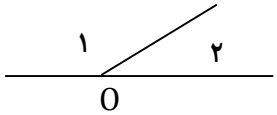

دو زاویه (خواه کنار هم ، خواه جدا از هم) که مجموع آنها ۱۸۰° شود .

$$\hat{O}_۱ + \hat{O}_۲ = ۱۸۰^\circ$$

زاویه های متقابل به رأس :

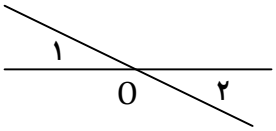

دو زاویه که در رأس مشترک و اضلاع آنها در امتداد هم باشند .

$$\hat{O}_۱ = \hat{O}_۲$$

※ دو زاویهٔ متقابل به رأس همیشه با هم مساویند .

روابط بین زاویه ها :

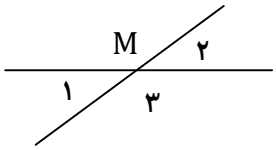

با شناخت رابطهٔ بین چند زاویه ، می توان به رابطه های دیگری رسید . مانند :

$$\left.\begin{array}{l} \hat{M}_۱ + \hat{M}_۳ = ۱۸۰^\circ \\ \hat{M}_۳ + \hat{M}_۲ = ۱۸۰^\circ \end{array}\right\} \Longrightarrow \quad \hat{M}_۱ = \hat{M}_۲$$

چند ضلعی ها :

مثلث :

در هر مثلث ، مجموع زاویه ها برابر ۱۸۰° است.

مثلث ها را با توجه به اندازهٔ زاویه هایشان به **سه** دسته تقسیم می کنیم :

※ مثلث هایی که هر سه زاویهٔ آنها تند است.

※ مثلث هایی که یک زاویهٔ راست دارند.

※ مثلث هایی که یک زاویهٔ باز دارند.

※ یک مثلث را وقتی نمی توان کشید که اندازهٔ هرضلع آن مساوی یا بزرگتر از جمع دو ضلع دیگرش باشد.

جمع دو ضلع دیگر > اندازهٔ هرضلع

※ مثلث مختلف الاضلاع را می توان (با سه زاویه تند)، (با یک زاویه قائمه و دو زاویه تند) و (با یک زاویه باز و دو زاویه تند) رسم کرد.

※ مثلث متساوی الساقین را می توان (با سه زاویه تند)، (با یک زاویه قائمه و دو زاویه تند) و (با یک زاویه باز و دو زاویه تند) رسم کرد.

※ مثلث متساوی الاضلاع را فقط با سه زاویه تند (۶۰°) می توان رسم کرد.

@GamBeGam_Darsi

❊ چند ضلعی هایی که هیچ زاویهٔ بزرگتر از ۱۸۰° ندارند ، **محدّب** یا **کوژ** نامیده می شوند.

❊ به چند ضلعی ای که دست کم یک زاویهٔ بزرگتر از ۱۸۰° داشته باشد ، چند ضلعی **مقعر** یا **کاو** می گویند.

❊ به چندضلعی هایی که همهٔ ضلع ها و زاویه هایشان با هم مساوی است ، **چند ضلعی منتظم** گفته میشود.

مانند مثلث متساوی الاضلاع ، مربع و . . .

❊ مجموع زاویه های هر n ضلعی برابر است با :

$$(n - ۲) \times ۱۸۰$$ **(n تعداد اضلاع است)**

❊ اندازهٔ هر زاویه هر n ضلعی برابر است با :

$$\frac{۱۸۰ \times (n - ۲)}{n}$$

❊ تعداد قطرهای هر n ضلعی برابر است با :

$$\frac{n \times (n - ۳)}{۲}$$

زاویه بین عقربه های ساعت :

زاویه بین عقربه های ساعت شمار و دقیقه شمار در ساعت **h** و دقیقه **m** از رابطه زیر به دست می آید.

$$\hat{A} = \left| ۳۰\,h - \frac{۱۱}{۲}\,m \right|$$

تبدیلات هندسی (انتقال ، تقارن ، دوران) :

اگر شکل را بدون تغییر جهت روی صفحه حرکت دهید تا تصویر آن جابجا گردد ، بدین ترتیب شکل را روی صفحه **انتقال** داده اید.

وقتی قرینهٔ شکلی را نسبت به یک خط(خط تقارن) پیدا می کنیم ، تصویر به دست آمده مساوی آن شکل است ؛ **امّا جهت آن تغییر** می کند.

مرکز دوران ، نقطه ای است که شکل حول آن گردش (یا دوران) می کند .

در مرکز دوران ۱۸۰° شکل به اندازهٔ یک زایهٔ نیم صفحه **(۱۸۰°)** گردش خواهد داشت .

در مرکز دوران ۹۰° شکل به اندازهٔ یک زایهٔ قائمه **(۹۰°)** گردش می کند . این گردش به دوصورت امکان پذیر است . خلاف عقربه های ساعت ، که گردش ۹۰° به سمت راست و در جهت عقربه های ساعت ، که گردش ۹۰° به سمت چپ شکل اولیهٔ صورت میگیرد .

شکل های مساوی (هم نهشت) : اگر بتوانیم شکلی را با یک یا چند تبدیل(انتقال ، تقارن یا دوران) در صفحه بر شکل دیگر منطبق کنیم ، می گوییم این دو شکل باهم **هم نهشت** (مساوی) اند. این تبدیل ها به وسیلهٔ ⟵ مشخص می گردد که نوع تبدیل بالای فلش نوشته می شود .

@GamBeGam_Darsi

فصل پنجم شمارنده ها و اعداد اول

شمارنده ها (مقسوم علیه های) یک عدد :

در ریاضیّات اگر عددی طبیعی مانند a بر عددی طبیعی مانند b بخش پذیر باشد ، b را **شمارنده** یا مقسوم علیه a گویند . به بیان دیگر باقیماندهٔ a بر b برابر صفر میشود . مانند : **۱ , ۲ , ۳ , ۴ , ۶ و ۱۲** که همگی شمارنده های عدد **۱۲** می باشند .

شمارنده های ۱۲ : ۱ , ۲ , ۳ , ۴ , ۶ , ۱۲

عدد اول :

اعداد طبیعی هستند که فقط دو شمارنده دارند . یکی عدد **۱** و دیگری خود عدد . مانند :

شمارنده های ۱۱ : ۱ , ۱۱ ، شمارنده های ۲ : ۱ , ۲

❊ عدد **۱** نه اول است و نه غیر اول (مرکب)

شمارنده های اول :

به شمارنده هایی که عدد اول باشند **شمارنده های اول** گفته می شود .

برای رسیدن به شمارنده های اول می توان از روشهای زیر استفاده کرد :

۱ – نوشتن تمامی شمارنده های عدد مورد نظر و مشخص کردن شمارنده های اول آن .

۲ - استفاده از نمودار درختی یا تجزیه کردن (نوشتن عدد به صورت ضرب عامل های اول) .

۳ - استفاده از قواعد بخش پذیری اعداد اول .

❊ بخش پذیری بر **۲** : یکان عدد زوج باشد .

❊ بخش پذیری بر **۳** : جمع رقمها مضرب **۳** باشد .

❊ بخش پذیری بر **۴** : دو برابر دهگان را با یکان جمع می کنیم و باقیمانده ی تقسیم عدد حاصل بر **۴** را به دست می آوریم . اگر باقیمانده صفر شد ، عدد بر **۴** بخش پذیر است .

۲۵۴ → ۲ × ۵ = ۱۰ + ۴ = ۱۴

❊ بخش پذیری بر **۵** : یکان ۰ یا **۵** باشد .

❊ بخش پذیری بر **۶** : اعداد زوجی که بر **۳** بخش پذیرند بر **۶** هم بخش پذیرند . در واقع اگر عددی هم بر **۲** و هم بر **۳** بخش پذیر باشد بر **۶** هم بخش پذیر است .

نکته ۱) حاصلضرب سه عدد متوالی بر **۶** بخش پذیر است .

۲ × ۳ × ۴ = ۲۴ (۲ و ۳ و ۴)

۳ × ۴ × ۵ = ۶۰ (۳ و ۴ و ۵)

نکته ۲) حاصلضرب دو عدد فرد یک عدد فرد است . **۳ × ۵ = ۱۵**

حاصلضرب دو عدد زوج یک عدد زوج است . **۲ × ۸ = ۱۶**

حاصلضرب یک عدد زوج در یک عدد فرد ، یک عدد زوج است . **۳ × ۴ = ۱۲**

❊ بخش پذیری بر **۷** : پنج برابر یکان + بقیهٔ رقمها مضرب **۷** باشد . مانند :

۲۳۱ → (۱ × ۵) + ۲۳ = ۲۸ → ۲۸ = ۷ × ۴

❊ بخش پذیری بر **۹** : جمع رقمها مضرب ۹ باشد .

@GamBeGam_Darsi

❊ بخش پذیری بر **۱۱** :

- دو رقمی : ارقام تکراری . مانند : **۷۷** یا **۴۴**
- سه رقمی : رقم وسط برابر جمع دو رقم کناری شود.

مانند : **۱۷۶** یا **۳۵۲** و . . .

- چند رقمی : رقمهای عدد مورد نظر را یکی در میان جمع می کنیم .

حاصل جمع دو گروه را از هم کم میکنیم .

اگر این حاصل ۰ یا مضرب **۱۱** شد ، بر **۱۱** بخش پذیر می باشد .

۴۱۳۶ ⟶ { **۴ + ۳ = ۷** ، **۱ + ۶ = ۷** } **۷ − ۷ = ۰**

❊ بخش پذیری بر **۱۳** : چهار برابر یکان + بقیهٔ رقمها مضرب **۱۳** باشد . مانند :

۶۵ → (۵ × ۴) + ۶ = ۲۶ → ۲۶ = ۱۳ × ۲

بزرگ ترین شمارنده مشترک (ب . م . م) :

شمارنده های یک عدد را مقسوم علیه های آن نیز می گویند؛ بنابراین بزرگ ترین شمارندهٔ مشترک دو عدد همان بزرگ ترین مقسوم علیه مشترک است که به اختصار آن را **ب. م. م** می نویسند.

ب.م . م دو عدد را به صورت (و) نشان می دهند.

کوچک ترین مضرب مشترک (ک . م . م) :

کوچک ترین مضرب مشترک دو عدد ، اولین مضرب مشترک آن دو عدد است . کوچک ترین مضرب مشترک دو عدد را به طور اختصار **ک . م . م** میگویند و به صورت [و] نمایش می دهند.

دستور برای یافتن ب . م . م و ک . م . م :

پس از تجزیهٔ عددها به شمارنده های اول آنها ، از دستورهای زیر برای یافتن ب . م . م و ک . م . م استفاده نمایید :

ب . م . م (و)

شمارنده های مشترک با کمترین تکرار

ک . م . م [و]

شمارنده های غیرمشترک × شمارنده های مشترک با بیشترین تکرار

نمودار درختی :

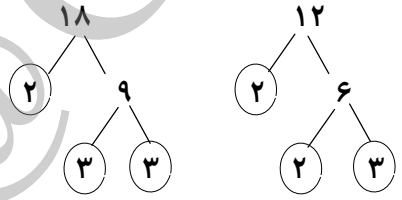

هرگاه عددی طبیعی را به صورت ضرب دو عدد غیر از **۱** به دوشاخه در آوریم (بهتر است این ضرب از یک عدد اول و یک عدد غیر اول تشکیل شود) و این کار را ادامه دهیم به شمارنده های اول آن عدد خواهیم رسید . مانند :

= [۱۲ و ۱۸]

۱۸ = ۲ × ۳ × ۳

۱۲ = ۲ × ۲ × ۳

(۱۲ و ۱۸) = ۲ × ۳

@GamBeGam_Darsi

ساده کردن کسرها :

از مهم ترین کاربرد شمارنده های اول ، ساده کردن کسرها می باشد . برای این منظور صورت و مخرج کسر را به شمارنده های اول آن تجزیه و سپس شمارنده های مشترک در صورت و مخرج را حذف می کنیم . مانند:

$$\frac{۴۲}{۴۸} = \frac{\cancel{۲} \times \cancel{۳} \times ۷}{\cancel{۲} \times ۲ \times ۲ \times ۲ \times \cancel{۳}} = \frac{۷}{۸}$$

هم مخرج کردن کسرها :

یکی از مهم ترین کاربردهای ک.م.م در پیدا کردن مخرج مشترک دو کسر است ، یعنی کوچک ترین عددی را پیدا می کنیم که به هر دو مخرج بخش پذیر(قابل قسمت) باشد . مانند :

$$\frac{۱۵}{۱۲} - \frac{۷}{۱۸} =$$

$$۱۸ = ۲ \times ۳ \times ۳$$

$$۱۲ = ۲ \times ۲ \times ۳$$

$$(۱۲ \text{ و } ۱۸) = ۲ \times ۳$$

$$[۱۲ \text{ و } ۱۸] = ۲ \times ۲ \times ۳ \times ۳ = ۳۶$$

$$\frac{۱۵}{۱۲} - \frac{۷}{۱۸} = \frac{۴۵}{۳۶} - \frac{۱۴}{۳۶} = \frac{۳۱}{۳۶}$$

چند نکته :

- ❊ ب . م . م هر عدد با ۱ ، ۱ می شود . — $(۱ \text{ و } ۹) = ۱$
- ❊ ک . م . م هر عدد با ۱ ، خود عدد می شود . — $[۱۲ \text{ و } ۱] = ۱۲$
- ❊ ب . م . م هر عدد با خودش ، همان عدد می شود — $(۱۵ \text{ و } ۱۵) = ۱۵$
- ❊ ک . م . م هر عدد با خودش ، خود همان عدد می شود . — $[۷ \text{ و } ۷] = ۷$
- ❊ ب . م . م دو عدد اول ، ۱ می شود . — $(۱۱ \text{ و } ۵) = ۱$
- ❊ ک . م . م دو عدد اول ، حاصلضرب آنها می شود. — $[۱۳ \text{ و } ۷] = ۹۱$
- ❊ ب . م . م دو عدد بخش پذیر، عدد کوچکتر میشود. — $(۳۵ \text{ و } ۷) = ۷$
- ❊ ک . م . م دو عدد بخش پذیر، عدد بزرگتر میشود. — $[۱۲ \text{ و } ۳۶] = ۳۶$
- ❊ ب . م . م دو عدد متوالی ، ۱ می شود . — $(۱۹ \text{ و } ۱۸) = ۱$ $(۶ \text{ و } ۵) = ۱$
- ❊ ک . م . م دو عدد متوالی ، حاصلضرب آنها میشود. — $[۹ \text{ و } ۸] = ۷۲$

@GamBeGam_Darsi

فصل ششم سطح و حجم

حجم : مقدار جایی که هر جسم در فضا اشغال می کند .

انواع حجم : حجم ها را می توان به دو دستهٔ **هندسی** و **غیرهندسی** تقسیم کرد . حجم های هندسی شکل های مشخص و تعریف دارند.

حجم های هندسی را می توان به سه دسته تقسیم کرد . **منشوری** ، **کروی** و **هرمی** .

برخی از حجم های هندسی نیز ترکیبی از این سه نوع اند.

آشنایی بیشتر با حجم های منشوری :

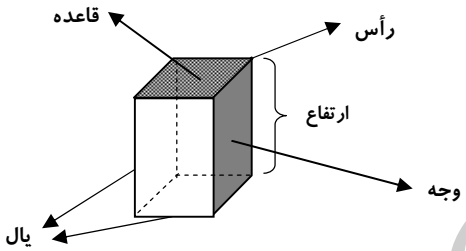

حجم های منشوری بین دو صفحه موازی قرار میگیرند. به این دو سطح موازی که سطح منشوری را قطع می کنند، **قاعده** و به سطح های اطراف آن **وجه های جانبی** می گویند .

به محل برخورد سطح ها **یال** و به نقطهٔ برخورد هر سه سطح **رأس** می گویند.

قاعده : دو سطح بالا و پایین منشور .

وجه یا پهلو : سطح های اطراف منشور .

یال : محل برخورد هر دو وجه .

رأس : محل برخورد یال ها .

ارتفاع : فاصلهٔ بین دو قاعده .

تعداد وجه ها یا پهلو ها در حجم های منشوری :

۲ + تعداد ضلعهای قاعده = تعداد وجه ها

تعداد یال ها در حجم های منشوری :

۳ × تعداد ضلعهای قاعده = تعداد یال ها

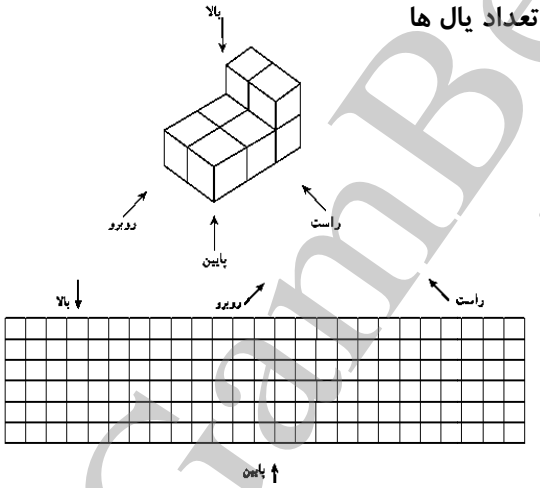

مقطع زدن :

برش زدن حجم های منشوری از ارتفاع آنها

جهت های دیدن یک حجم :

یک حجم را می توان از چهار جهت ؛ بالا ، روبرو ، راست و پایین مشاهده و آن را روی کاغذشطرنجی رسم کرد. مانند :

محاسبهٔ حجم منشورها :

تمام حجم های منشورها را می توانید از دستور زیر محاسبه کنید :

حجم منشور = مساحت قاعده × ارتفاع

رابطهٔ جبری آن : $V = s.h$

❊ استوانه هم از حجم های منشوری حساب می شود که دارای قاعدهٔ دایره شکل می باشد .

❊ واحدهای اندازه گیری حجم عبارتند از سانتیمتر مکعب و یا مترمکعب .

@GamBeGam_Darsi

مساحت جانبی و کل :

به مجموع مساحت همهٔ وجه های جانبی منشور مساحت جانبی آن می گویند. برای یافتن مساحت جانبی تمام منشورها می توانید از دستور زیر آن را محاسبه نمایید :

ارتفاع × محیط قاعده = مساحت جانبی

رابطهٔ جبری آن : $S_{\text{جانبی}} = P \cdot h$

قبل از رسیدن به مساحت کل ، در بارهٔ گسترده یا همان پهن شدهٔ حجم های منشوری شناخت بیشتری بیابیم . در زیر گستردهٔ بعضی از این احجام را ملاحظه مینمایید.

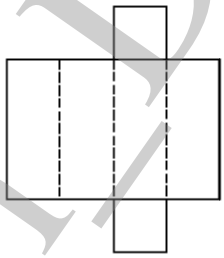

گستردهٔ منشور چهار پهلو

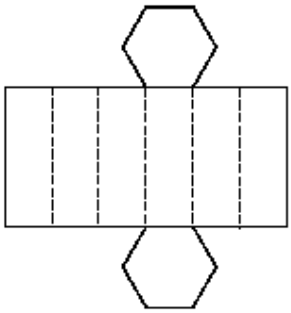

گسستردهٔ منشور شش پهلو

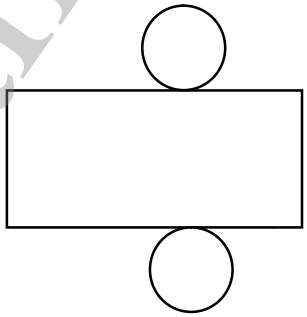

گستردهٔ استوانه

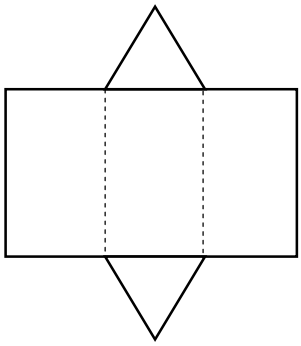

گسستردهٔ منشور سه پهلو

مساحت کل :

به مجموع مساحت جانبی و مساحت دو قاعدهٔ تمامی منشورها ، مساحت کل آن میگویند. برای یافتن مساحت کل تمام منشورها می توانید از دستور زیر آن را محاسبه نمایید :

مساحت دو قاعده + مساحت جانبی = مساحت کل

رابطهٔ جبری آن : $S_{\text{کل}} = S_{\text{جانبی}} + S_{\text{دو قاعده}}$

حجم و سطح :

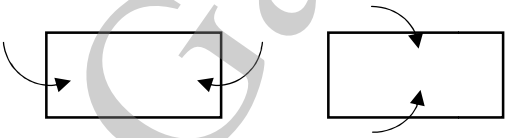

یک مستطیل با طول و عرض مشخص را به دو صورت زیر لوله می کنیم تا استوانه به دست آید.

در هر حالت حجم استوانه ها را که به دست آوریم ، مشاهده می کنیم این دو حجم با هم متفاوتند و این در حالی است که هر دو حجم از مستطیلی یک اندازه حاصل شده اند .

پس می توان نتیجه گرفت با حرکت یک سطح در فضا ، حجم ساخته می شود که احجام حاصل با هم متفاوتند .

از این خاصیت در خرّاطی ، تراشکاری و سفالگری برای ساختن حجم های مختلف استفاده می کنند.

@GamBeGam_Darsi

فصل هفتم توان و جذر

تعریف توان :

عبارتی مانند ؛ ۲ × ۲ × ۲ × ۲ × ۲ را در ریاضیات برای ساده تر شدن به صورت $۲^۵$ می نویسیم و آن را چنین می خوانیم ۲ به توان ۵ .

در عبارت $۲^۵$ ، ۲ را **پایه** و ۵ را **توان** می نامیم .درست شبیه همان کاری که در ساده کردن و خلاصه کردن جمع انجام می دادیم.

(۲ + ۲ + ۲ + ۲ + ۲ = ۵ × ۲)

❊ از توان به منظور مختصر نویسی ضرب های تکراری یک عدد استفاده می کنند .

❊ به توان ، **نما** و **قوّه** هم گفته می شود .

❊ هر عدد به توان یک برابر خودش می شود : $a^۱ = a$

❊ عدد یک به توان هر عددی برابر یک می شود : $۱^{۵۲} = ۱$

❊ هر عدد به توان صفر ، ۱ می شود . $۱۲^۰ = ۱$

❊ عدد صفر به توان هر عددی برابر صفر می شود . $۰^{۱۵} = ۰$

❊ صفر به توان صفر تعریف نشده است . $۰^۰ =$ ***تعریف نشده***

نقش پرانتز در اعداد توان دار :

- اگر عددی منفی داخل پرانتز به توان زوج رسید ، حاصل عددی مثبت می شود .

$(-۳)^۲ = (-۳) \times (-۳) = +۹$

- اگر توان عددی منفی داخل پرانتز بود ، پرانتز در توان رساندن عدد نقشی ندارد .

$(-۳^۲) = -(۳ \times ۳) = -۹$

- اگر عددی منفی بدون پرانتز به توان برسد ، حاصل عددی منفی می شود .

$-۴^۲ = -(۴ \times ۴) = -۱۶$

- اگر یک کسر داخل پرانتز به توان برسد ، توان شامل صورت و مخرج هر دو می شود .

$$(\frac{۱}{۲})^۳ = \frac{۱ \times ۱ \times ۱}{۲ \times ۲ \times ۲} = \frac{۱}{۸}$$

- اگر کسری داخل پرانتز به توان گرفت ، یا توان در صورت یا مخرج کسر باشد ، پرانتز هیچ نقشی در توان ندارد .

$$(\frac{۲^۳}{۵}) = \frac{۲ \times ۲ \times ۲}{۵} = \frac{۸}{۵}$$

$$\frac{۷}{۳^۲} = \frac{۷}{۳ \times ۳} = \frac{۷}{۹}$$

- اگر یک عبارت جبری داخل پرانتز به توان برسد ، توان شامل تک تک جمله های عبارت می شود .

$$(۲ab)^۲ = ۲^۲ a^۲ b^۲ = ۴a^۲b^۲$$

- اگر جمله ای از یک عبارت جبری توان نداشت ، توانش ۱ می باشد .

$$۵a^۲bx^۸ = ۵a^۲b^۱x^۸$$

@GamBeGam_Darsi

محاسبهٔ عبارت توان دار :

با توجه به درس توان ، ترتیب انجام دادن عملیات مختلف ریاضی به صورت

۱) پرانتز ۲) توان ۳) ضرب و تقسیم ۴) جمع و تفریق ، انجام می شود.

$$\frac{۴^{۳} \times ۴ + ۹ - ۶}{۵^{۲} + ۲^{۳}} =$$

گستردهٔ توانی یک عدد :

در نوشتن گستردهٔ توانی هر عدد ، ارزش مکانی رقمهای

را به صورت توانی از ۱۰ می نویسیم .

$$۵۰۶۲ = ۵۰۰۰ + ۶۰ + ۲$$
$$= ۵ \times ۱۰^{۳} + ۰ \times ۱۰^{۲} + ۶ \times ۱۰^{۱} + ۲ \times ۱۰^{۰}$$

ساده کردن عبارت های توان دار :

۱ - در ضرب عددهای توان دار با پایه های مساوی ، یکی از پایه ها را نوشته و توان ها را جمع می کنیم .

$$(-۳)^{۲} \times (-۳)^{۴} = (-۳)^{۶}$$

۲ - در ضرب عددهای توان دار با توان های مساوی ، پایه ها را در هم ضرب و یکی از توان ها را می نویسیم.

$$۵^{۴} \times (-۳)^{۴} = (-۱۵)^{۴}$$

۳ - اگر ظاهر پایه ها مثل هم نبود ، مثلاً یکی عدد و دیگری کسر بود ، سعی میکنیم آنها به یک شکل تبدیل کنیم

$$(\frac{۱}{۲})^{۳} \times (۰/۵)^{۶} =$$

داریم : $(۰/۵) = \frac{۵}{۱۰} = \frac{۱}{۲}$

درنتیجه : $(\frac{۱}{۲})^{۳} \times (\frac{۱}{۲})^{۶} = (\frac{۱}{۲})^{۹}$

۴ - یک عدد توان دار را در صورت نیاز می توان به صورت ضرب دو یا چند عدد توان دار تبدیل کرد .

$۳^{۷} = ۳^{۲} \times ۳ \times ۳^{۴}$ و یا $۱۵^{۴} = ۳^{۴} \times ۵^{۴}$

این خواص کمک به حل بسیاری از سوالات اعداد توان دار می نماید .

الف - اگر $۲^{۱۰} = ۱۰۲۴$ باشد ، حاصل $۲^{۱۲}$ را به دست آورید .

$$۲^{۱۲} = ۲^{۱۰} \times ۲^{۲} = ۱۰۲۴ \times ۴ = ۴۰۹۶$$

ب - باز شدهٔ عدد توان دار زیر را بنویسید :

$$۱۲^{۷} = (۲ \times ۶)^{۷} = ۲^{۷} \times ۶^{۷}$$

ج - ساده کردن عبارت های توان دار :

$$\underbrace{۵^{۲} \times ۵^{۷}}_{\text{ضرب پایه های مساوی}} \times ۷^{۹} = \underbrace{۵^{۹} \times ۷^{۹}}_{\text{ضرب توان های مساوی}} = ۳۵^{۹}$$

د - پیش بینی ارقام یک عدد توان دار :

اگر $۴^{۵} = ۱۰۲۴$ باشد ، عدد $۴^{۱۰}$ چند رقمی است ؟ $۴^{۱۰} = ۴^{۵} \times ۴^{۵}$

اگر $۴^{۵}$ را ۱۰۰۰ فرض کنیم ، پس داریم : $۱۰۰۰ \times ۱۰۰۰ = ۱۰۰۰\ ۰۰۰$

در نتیجه $۴^{۱۰}$ ؛ هفت رقمی خواهد بود .

@GamBeGam_Darsi

هـ - استثنای تفریق اعداد توان دار :

$$۱۰^{۲} - ۶^{۲} = ۴^{۳}$$

$$۲۱^{۲} - ۱۵^{۲} = ۶^{۳}$$

و - استثنای جمع اعداد توان دار :

$$۳^{۹} + ۳^{۹} + ۳^{۹} = ۳^{۹} \times ۳ = ۳^{۱۰}$$

ز - محاسبهٔ عبارت توان دار به کمک مقدار داده شده:

اگر $۲^{a} = ۷$ باشد ، مقدار $۲^{a+۱}$ را بدست آورید .

$$۲^{a+۱} = ۲^{a} \times ۲^{۱} = ۷ \times ۲ = ۱۴$$

جذر یا ریشهٔ دوم :

هر گاه عددی در خودش ضرب شود ، این حاصل را **مجذور** و به عددی که در خوش ضرب شده **جذر** میگوییم .

* هر عدد مثبت دارای دو ریشه ، یکی مثبت و دیگری منفی می باشد . مانند عدد **۲۵** که دو ریشهٔ **۵ +** و **۵ −** را دارد .
* به ریشهٔ دوم مثبت هر عدد **جذر** آن عدد گفته میشود.
* علامت جذر $\sqrt{\ }$ است .
* جذر هر عدد ، برابر است با دو عدد که قرینهٔ یکدیگرند
* به جذر یک عدد ، ریشهٔ دوم آن نیز گفته میشود .
* اعداد منفی جذر ندارند . زیرا حاصل ضرب هیچ عددی در خوش ، منفی نمی شود .
* عدد صفر تنها یک ریشه داردکه آن خود عدد صفر است .

انواع جذر :

جذر کامل :

* اعدادطبیعی که جذر کامل دارند ؛ یعنی جذر آنها یک عدد طبیعی می شود را مجذور کامل گویند ،

مانند ؛ **۱** ، **۴** ، **۹** ، **۱۶** ، **۲۵** و . . . . برای رسیدن به جذر کامل از خود سوال کنید چه عددی در خوش ضرب شده که عدد زیر رادیکال را تشکیل داده است ؟ مانند : $\sqrt{۴۹} = ۷$

جذر تقریبی :

* جذرهایی که یک عدد اعشاری شوند .

برای رسیدن به جذر تقریبی یک عدد ابتدا باید معلوم کنید که عدد زیر رایکال شما بین کدام دو عدد صحیح قرار گرفته است . مانند $\sqrt{۱۸}$ که بین دو رایکال $\sqrt{۱۶}$ و $\sqrt{۲۵}$ قرار گرفته یعنی : $\sqrt{۱۶} < \sqrt{۱۸} < \sqrt{۲۵}$ پس $\sqrt{۱۸}$ بین دو عدد **۴** و **۵** قرار گرفته است .

این فاصله را نصف کرده به توان **۲** برسانید .

بسیار مهم :

ضمناً می توانید اگر به عدد کوچکتر نزدیک بود ؛ **۰/۱** ، **۰/۱** به عدد کوچکتر اضافه کنید تا به حدود جذر مورد نظر برسید و اگر به عدد بزرگتر نزدیک بود ؛ **۰/۱** ، **۰/۱** از عدد بزرگتر کم کنید تا به حدود جذر مورد نظر برسید.

عدد	۴/۵	۴/۱	۴/۲	۴/۳
مجذور	۲۰/۲۵	۱۶/۸۲	۱۷/۶۴	۱۸/۴۹

پس داریم : $\sqrt{۱۸} \simeq ۴/۲$

@GamBeGam_Darsi

فصل هشتم بردار و مختصات

شناخت بردار :

حرکت و نیرو را با پاره خط های جهت دار نشان میدهیم .

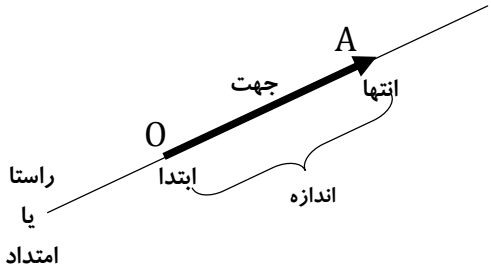

در ریاضی به پاره خط جهت دار **بردار** می گوییم. بردار OA را به صورت $\overrightarrow{OA}$ نشان می دهیم .

نام گذاری بردار :

این کار به دو صورت انجام می شود :

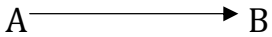

الف - نخست نقطهٔ ابتدا ، سپس نقطهٔ انتها را نوشته و نماد $\rightarrow$ را روی آن قرار دهید . مانند : $\overrightarrow{AB}$

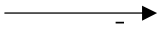

ب - با یک حرف کوچک لاتین که در وسط بردار قرار می گیرد ، انجام می شود . مانند :

اندازه (طول) بردار :

برای رسیدن به اندازهٔ بردار نخست به جهت حرکت بردار توجه نمایید (سمت راست $+$ و سمت چپ $-$) و سپس تعداد واحد های بین ابتدا و انتهای بردار را بشمارید.

بردار های مساوی :

دو بردار وقتی برابرند که هم راستا ، هم اندازه و هم جهت باشند.

بردار های قرینه :

دو بردار وقتی قرینهٔ یکدیگرند که مساوی باشند اما در خلاف جهت هم حرکت کنند .

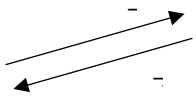

مانند :

توجه : جمع دو بردار قرینه ، همیشه صفر می شود .

مختصات :

از دو محور عمود بر هم تشکیل می شود . محور افقی را محور طول ها (x ها) و محور عمودی را محور عرض ها (y ها) می نامند .

محل برخورد دو محور را « مبدأ مختصات » می نامند و با حرف O نمایش می دهند .

محورهای مختصات صفحه را به **۴** قسمت تقسیم میکنند.

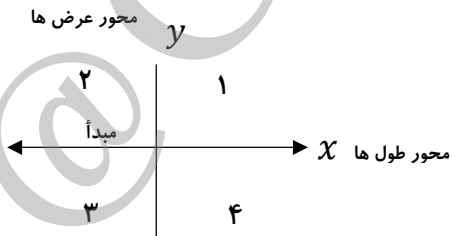

در شکل مقابل این **۴** ناحیه با عددهای **۱** تا **۴** مشخص شده اند.

@GamBeGam_Darsi

مختصات نقطه :

به طول و عرض هر نقطه که به صورت $\begin{bmatrix} x \\ y \end{bmatrix}$ نمایش داده میشود ، مختصات آن نقطه گفته می شود .

این مختصات می تواند $+$ ، $-$ یا حتی $\circ$ باشد .

مختصات نقاط در ٤ قسمت :

اگر نقطه ای در قسمت **۱** (ربع یا ناحیهٔ اول) قرار گرفته باشد ، دارای طول و عرض مثبت می باشد .

قسمت **۱** $\longrightarrow \begin{bmatrix} x & + \\ y & + \end{bmatrix}$

اگر نقطه در قسمت **۲** (ربع یا ناحیهٔ دوم) قرار گرفته باشد ، دارای طول منفی و عرض مثبت می باشد .

قسمت **۲** $\longrightarrow \begin{bmatrix} x & - \\ y & + \end{bmatrix}$

اگر نقطه در قسمت **۳** (ربع یا ناحیهٔ سوم) قرار گرفته باشد ، دارای طول و عرض منفی می باشد .

قسمت **۳** $\longrightarrow \begin{bmatrix} x & - \\ y & - \end{bmatrix}$

و اگر نقطه در قسمت **۴** (ربع یا ناحیهٔ چهارم) قرار گرفته باشد ، دارای طول مثبت و عرض منفی می باشد .

قسمت **۴** $\longrightarrow \begin{bmatrix} x & + \\ y & - \end{bmatrix}$

اگر نقطه ای روی محور طول ها (x ها) قرار گرفته باشد ، طول آن نقطه عدد و عرض آن $\circ$ می شود .

نقطه روی محور x ها $\longrightarrow \begin{bmatrix} x & \text{عدد} \\ & \circ \end{bmatrix}$

❊ تمام **بردارهایی** که موازی محور x ها باشند نیز دارای عرض $\circ$ می باشند .

اگر نقطه ای روی محور عرض ها (y ها) قرار گرفته باشد ، طول آن نقطه $\circ$ و عرض آن عدد می شود .

نقطه روی محور y ها $\longrightarrow \begin{bmatrix} \circ & \\ y & \text{عدد} \end{bmatrix}$

❊ تمام **بردارهایی** که موازی محور y ها باشند نیز دارای طول $\circ$ می باشند .

مختصات مبدأ مختصات :

محل برخورد محورهای مختصات را با حرف O نمایش می دهند و مختصات آن برابر است با :

$$O = \begin{bmatrix} \circ \\ \circ \end{bmatrix}$$

جمع متناظر بردار :

در نوشتن جمع متناظر با یک بردار به مقدار (عدد) ابتدا ، اندازه و انتهای آن نیاز دارید تا با استفاده از دستور زیر بتوانید جمع متناظر بردار را بنویسید .

انتها = اندازه + ابتدا

بردار انتقال :

به برداری گفته می شود که یک نقطه یا یک شکل را به اندازهٔ مختصاتش (از ابتدا به انتها) منتقل نماید .

@GamBeGam_Darsi

قرینهٔ بردار :

قرینهٔ ابتدا و انتهای بردارمورد نظر را **نسبت** به مبدأ مختصات یا یکی از محورها (طول یا عرض) یافته و سپس بردار قرینه را رسم می کنیم .

قرینهٔ بردار نسبت به محور طول ها :

فقط عرض بردار قرینه می شود .

$$\begin{bmatrix} x \\ y \end{bmatrix} \xrightarrow{\text{نسبت به محور طول ها}} \begin{bmatrix} x \\ -y \end{bmatrix}$$

قرینهٔ بردار نسبت به محور عرض ها :

فقط طول بردار قرینه می شود .

$$\begin{bmatrix} x \\ y \end{bmatrix} \xrightarrow{\text{نسبت به محور عرض ها}} \begin{bmatrix} -x \\ y \end{bmatrix}$$

قرینهٔ بردار نسبت به مبدأ مختصات :

طول و عرض بردار هر دو قرینه می شود .

$$\begin{bmatrix} x \\ y \end{bmatrix} \xrightarrow{\text{نسبت به مبدأ مختصات}} \begin{bmatrix} -x \\ -y \end{bmatrix}$$

یافتن مقدار مجهول درتساوی های برداری :

اگر مقدار مجهول (نا معلوم) در انتهای تساوی برداری بود ، مقدارهای ابتدا و اندازه را با هم جمع کنید . مانند :

$$\begin{bmatrix} ۲ \\ -۴ \end{bmatrix} + \begin{bmatrix} -۳ \\ ۱ \end{bmatrix} = \begin{bmatrix} x \\ y \end{bmatrix}$$

$$x = ۲ + (-۳) = -۱$$

$$y = (-۴) + ۱ = -۳$$

اگر مقدار مجهول (نا معلوم) در ابتدا یا اندازهٔ تساوی برداری قرار گرفته بود ، مقدار انتها را منهای قسمت دیگر کنید .

$$\begin{bmatrix} ۲ \\ -y \end{bmatrix} + \begin{bmatrix} -x \\ -۲ \end{bmatrix} = \begin{bmatrix} -۲ \\ ۳ \end{bmatrix}$$

$$-x = (-۲) - ۲ \Rightarrow x = ۴$$

$$-y = ۳ - (-۲) \Rightarrow y = -۵$$

تعیین مختصات بردار به کمک ترسیم :

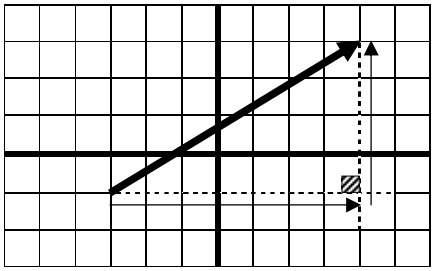

از ابتدا و انتهای بردار ، دو خط به موازات محور طول و عرض به ترتیب رسم کنید تا در نقطه ای یکدیگر را قطع کنند و تشکیل یک مثلث قائم الزاویه دهند . حالا از ابتدا به سمت انتهای بردار حرکت کنید تا هم جهت و هم مختصات آن را مشخص کنید . مانند :

می بینید از ابتدای بردار ۷ واحد به سمت راست حرکت کرده ایم ، یعنی **۷ +** و **۴** واحد نیز به سمت بالا حرکت کرده ایم .

پس مختصات بردارمورد نظر $\begin{bmatrix} +۷ \\ +۴ \end{bmatrix}$ خواهد بود .

@GamBeGam_Darsi

فصل نهم آمار و احتمال

علم آمار :

علم آمار علم **جمع آوری اطّلاعات** ، **سازماندهی** و **بررسی** آنها است .

اطّلاعات جمع آوری شده را داده های آماری میگویند.

برای مقایسه و بررسی بهتر داده های آماری از انواع **نمودارها** استفاده می کنند .

هرنمودار با توجّه به موضوعی که داده های آن جمع آوری شده است و نوع اطّلاعات به دست آمده ، کارایی دارد .

نمودار ها و تفسیر نتیجه ها :

نمودار میله ای :

نمودار میله ای برای **مقایسهٔ تعداد** ، **پیدا کردن بیشترین** و **کمترین** داده به کار می رود .

در حال حاضر نرم افزار های زیادی برای رسم انواع نمودار ها وجود دارند.

آنچه اهمیت دارد رسم نمودار نیست ؛ بلکه انتخاب نمودار مناسب برای موضوع مورد نظر است .

نمودار خط شکسته :

نمودار خط شکسته برای **نمایش تغییرها** کاربرد دارد؛ بنابراین در موضوع هایی که تغییرها اهمّیت دارد، از این نمودار استفاده می شود .

برای نمونه تغییرها در بازار های مالی ، قیمت طلا ، نفت ، سهام و ... را با این نمودار نشان می دهند.

گاهی وقت ها به جای داده های واقعی از مقدار تقریبی آنها استفاده می کنیم . در برنامه ریزی های کلان به عدد های واقعی و دقیق نیاز نداریم .

برای مثال مقدار تولید گندم یک استان را به صورت چند هزار تن بیان می کنند ؛ یعنی مقدار کمتر از ۱۰۰۰ تن یا یک میلیون کیلوگرم در این بررسی اهمّیت ندارد.

نمودار دایره ای :

بعضی از داده ها و اطّلاعات جمع آوری شده نشان میدهد که یک مقدار مشخّص به چه نسبتی به بخش های کوچک تر تقسیم شده است .

در این موارد می توان تقسیم شدن را روی یک شکل مثل دایره نشان داد و سهم هر بخش را روی دایره مشخّص کرد .

در نمودار دایره ای به طور معمول **نسبت و سهم** هر بخش را به صورت **درصد** محاسبه کرده ؛ و سپس روی نمودار نمایش می دهند.

نمودار تصویری :

گاهی وقت ها به جای داده های واقعی از مقدار تقریبی آنها استفاده می کنیم . در برنامه ریزی های کلان به عدد های واقعی و دقیق نیاز نداریم . برای مثال مقدار تولید گندم یک استان را به صورت چند هزار تن بیان می کنند ؛ یعنی مقدار کمتر از ۱۰۰۰ تن یا یک میلیون کیلوگرم در این بررسی اهمّیت ندارد.

ابتدا مقدار تقریبی هر عدد را با تقریب کمتر از مقدار مورد نظر گرد کنید. سپس با رسم یک شکل برای تعدادی مشخص ، نمودار تصویری آن را رسم کنید.

@GamBeGam_Darsi

دسته بندی داده ها :

اگر داده های جمع آوری شده زیاد و پراکنده باشند، بررسی آنها طولانی می شود . برای اینکه بتوانیم آسانتر و بهتر نتیجه بگیریم ، داده ها را متناسب با موضوع آماری **دسته بندی و سازماندهی** می کنیم.

به فاصلهٔ بین کمترین و بیشترین داده ، **دامنهٔ تغییرات** می گویند.

فراوانی :

تعداد داده های هر دسته را ، **فراوانی** میگویند . فراوانی را به دو صورت زیر می توان نشان داد :

۱ - استفاده از چوب خط

۲ - استفاده از عدد

میانگین داده ها :

پس از اینکه داده های آماری در جدول سازماندهی می شوند و به کمک **نمودارها** درک بهتری از داده ها به دست می آید، می توان از میانگین داده ها نیز برای کامل تر شدن نتایج حاصل از داده ها و تحلیل و تفسیر بهتر آنها استفاده کرد . میانگین تعدادی دادهٔ عددی ،

از تقسیم **مجموع آنها بر تعدادشان** به دست می آید.

$$\text{میانگین} = \frac{\text{مجموع داده ها}}{\text{تعداد داده ها}}$$

به صورت جبری : $\overline{x} = \frac{s}{n}$

اگر تعداد داده ها زیاد باشد و داده ها دسته بندی شده باشند ، می توان میانگین داده ها را با **تقریب** بسیار خوب به دست آورد.

احتمال یا اندازه گیری شانس

وقتی یک سکه را می اندازیم، دو حالتِ هم شانس ممکن است اتفاق بیفتد ، یا سکه رو می آید یا پشت و چون در یک حالت از این دو حالت ممکن ، سکه رو می آید ؛ پس احتمال رو آمدن سکه $\frac{۱}{۲}$ است .

به این ترتیب برای بیان اندازهٔ شانس رخ دادن یک اتفاق ، از یک عدد استفاده کرده ایم که احتمال رخ دادن آن اتفاق نامیده می شود.

برای اینکه احتمال رخ دادن یک اتفاق را به دست آوریم ، ابتدا همهٔ حالت های ممکن را می یابیم ، سپس حالت های موردنظر را از میان حالت های ممکن پیدا می کنیم .

احتمال رخ دادن اتفاق موردنظر برابر است با نسبت تعداد حالت های موردنظر به تعداد حالت های ممکن ؛ بنابراین احتمال رخ دادن یک اتفاق از دستور زیر به دست خواهد آمد :

به عبارت دیگر برای اینکه احتمال رخ دادن یک پیشامد را بیابیم ، تعداد حالت های منجر به آن اتفاق را بر تعداد کل حالت ها تقسیم می کنیم:

$$\text{احتمال رخ دادن یک پیشامد} = \frac{\text{تعداد حالتهای مطلوب}}{\text{تعداد همهٔ حالتهای ممکن}}$$

@GamBeGam_Darsi

جمال تاجی زاده ۰۹۱۴ ۷۱۱ ۶۰۱۲

* احتمال روی دادن هر پیشامد را با یک کسر که بین صفر و یک می باشد ، نشان می دهیم .

محاسبهٔ n بار از انتظار یک پیشامد :

از دستور زیر کمک می گیریم :

تعداد کل انجام کار × احتمال روی دادن اتفاق

مثال :

تاسی را ۶۰ بار پرتاب می کنیم . انتظار داریم چند بار عدد ۴ بیاید ؟

$$\frac{۱}{۶} \times ۶۰ = ۶$$

مجموع روی داد و روی ندادن یک پیشامد :

مجموع احتمال روی دادن و احتمال روی ندادن یک اتفاق همیشه برابر با عدد ۱ است .

روش های نوشتن کل حالت های یک پیشامد :

برای این کار از دو روش زیر کمک بگیرید .

۱) جدول نظام دار ۲) نمودار درختی

جدول نظام دار برای حالتی مناسب که دو رویداد را مورد بررسی قرار دهیم . در این روش حالتهای یک رویداد را افقی و حالتهای رویداد بعدی را عمودی نوشته و مانند جدول ضرب ، سایر خانه ها را پر میکنیم .

در روش نمودار درختی ، برای هر حالت یک شاخه در نظر گرفته و در انتهای هر شاخه ، حالتهای پیشامد بعدی را می نویسیم .

روش نمودار درختی می تواند بهترین روش برای محاسبهٔ همهٔ حالتهای رخ داد یک پیشامد باشد .

@GamBeGam_Darsi

قسمت دوم :

🍉 نمونه سوالات مربوط به هر فصل 🍉

@GamBeGam_Darsi

نمونه سوالات فصل اول

A) گزینه صحیح را انتخاب کنید.

۱)قورباغه ای از یک دیوار عمودی به ارتفاع ۱۰متر می خواهد بالا برود او هـــر سه متر بالا می رود ولی دومتر سُر می خورد پس از چند جهش به بالای دیوار می رسد؟

الف) ۱۰جهش ب)۹ جهش ج) ۸ جهش د) ۷ جهش

۲) اگرتعدادی سکه ی ۲۰۰و۵۰۰ تومانی داشته باشیم به چند طریق می توانیم ۱۲۰۰۰ تومان پول داشته باشیم؟

الف) ۱۰طریق ب)۱۳طریق ج) ۱۴طریق د) ۲۴طریق

۳) با ارقام ۴و ۵ و ۰ و ۳چند عدد چهار رقمی می توان نوشت که بر ۲ بخش پذیر باشد؟

الف) ۲۵۶عدد ب)۱۹۲عدد ج) ۶۴عدد د) ۹۶عدد

۴)با انگشتان یک دست به چند طریق می توان عدد ۲ را نمایش داد؟

الف) ۵طریق ب)۸طریق ج) ۱۰طریق د) ۲۰طریق

۵)کدام راهبرد مناسب ترین روش برای پیداکردن دوعدد صحیح که حاصل ضرب آنها ۱۲ وحاصل جمع آنها کمترین مقدار باشد ، است؟

الف) الگو یابی ب)حدس وآزمایش ج) نمادین د) الگو سازی

۶)حاصل ضرب سه عدد ۲۴ وحاصل جمع آنها ۹ شده است .کوچکترین آنها کدام است؟

الف) ۲ ب)۳ ج) ۴ د) ۱

۷)حاصل عبارت مقابل کدام است؟ $\frac{۱}{۵\times۶}+\frac{۱}{۶\times۷}+\frac{۱}{۷\times۸}+\cdots+\frac{۱}{۲۹\times۳۰}$

الف)$\frac{۱}{۳۰}$ ب)$\frac{۱}{۶}$ ج)$\frac{۱}{۵}$ د) $\frac{۷}{۳۰}$

۸)حاصل عبارت مقابل کدام است؟ $\frac{۱}{۲}+\frac{۱}{۴}+\frac{۱}{۸}+\cdots+\frac{۱}{۴۰۹۶}$

الف)$\frac{۴۰۹۵}{۴۰۹۶}$ ب)$\frac{۴۰۹۷}{۴۰۹۶}$ ج)$\frac{۲}{۴۰۹۶}$ د) $\frac{۴۰۹۶}{۴۰۹۵}$

۹)حاصل عبارت زیر کدام است؟

$$۱\frac{۱}{۱۰}\times۱\frac{۱}{۱۱}\times۱\frac{۱}{۱۲}\times\ldots\times۱\frac{۱}{۵۵}$$

الف)$\frac{۱۱}{۵۵}$ ب)$\frac{۲۸}{۵}$ ج)$\frac{۱۰}{۵۶}$ د) $\frac{۱}{۵}$

۱۰)با ۱۵ نقطه که هر سه نقطه روی یک خط نباشند چند پاره خط تشکیل می شود؟

الف) ۲۱۰ ب)۲۴۰ ج) ۱۲۰ د)۱۰۵

۱۱)اگر از هرضلع مربعی ۲۰ درصد کم کنیم چند درصد از مساحت آن کم می شود؟

الف) ٪۶۴ ب)٪۳۶ ج) ٪۴۰ د) ٪۲۰

۱۲)پس انداز هفتگی دانش آموزی ۶۰۰۰ تومان است او با پس انداز ۴هفته خود نصف پول یک مانتوی مورد علاقه خود را جمع کرد .قیمت مانتو چقدراست؟

الف) ۲۴۰۰۰ ب)۱۲۰۰۰ ج) ۴۸۰۰۰ د) ۳۶۰۰۰

@GamBeGam_Darsi

هر یک از مسئله های زیر را به کمک یکی از راهبردهای حل مسئله حل کنید.

۱) دو عدد صحیح پیدا کنید که حاصل ضرب آنها ۱۸ وحا صل جمع آنها کمتر ین مقدار با شد .

۲) هنگام تولد فاطمه مادرش ۲۴ساله بود اگرمجموع سن آنها برابر ۷۶سال باشد سن هریک چند سال است

۳) دو عدد صحیح پیدا کنید که حاصل ضرب آنها (۲۸-)وحا صل جمع آنها کمتر ین مقدار با شد .

۴) مریم $\frac{۱}{۳}$ پول خود را به خواهرش مینا و$\frac{۲}{۵}$ بقیه آن را به مینو داد و ۶۰۰۰تومان برایش باقی ماند تمام پول مریم چقدر است .

۵) پس انداز هفتگی زهرا ۲۴۰۰ تومان است او حساب کرد که اگر ۷هفته پس انداز کند با پول خود می تواند نصف پول کلاس تقویتی خود را بپردازد .پول کلاس تقویتی اوچقدراست؟

۶) $\frac{۱}{۳}$ دانش آموزان کلاسی به کارهای عملی فناوری ونصف بقیه آنها به کار پـــژوهشی ریاضی و۱۲نفر به کار آزمایشگاهی علوم علاقه مند هستند این کلاس چند دانش آموز دارد؟

۷) حاصل ضرب ۳عدد برابر با ۷۲ وحاصل جمع آنها برابر با ۱۴ می باشد آن اعداد کدامند؟

۸) عدد ی را پیدا کنید که اگر آن را ۵برابر کنیم و ۱۲ تاازآن کم کنیم با ۳برابر آن عدد مساوی است.

۹) مجموع دوعدد برابر با ۷۶می باشد اگر یکی ۲۴واحد بیشتر از دیگری باشد آن دوعدد کدامند؟

۱۰) اگر دریک مزرعه که فقط گوسفندومرغ می باشد ۳۰ تاسر و۹۴پا باشد تعداد مرغ وگوسفند را مشخص کنید

۱۱) زهرا بار اول $\frac{۲}{۵}$ و بار دوم $\frac{۴}{۱۵}$ پولش را خرج کرد. باقیمانده ی پول زهرا ۶۰۰ تومان است . تمام پول زهرا چند تومان بوده است ؟

۱۲) فاطمه با $\frac{۵}{۶}$ پول خود ۳مداد ۸۰تو مانی خرید تمام پول فاطمه چقدر است .

۱۳) تو پی را از ار تفا ع ۴۵ متر ی سا ختما نی به زمین رها کرده ایم این توپ پس از هر بار زمین خوردن $\frac{۱}{۳}$ ارتفاع قبلی خود به زمین می خورد .این توپ پس سه بار به زمین خوردن جمعاً چند متر حر کت می کند .

۱۵) درهرمورد چه رابطه ای بین اعداد برقرار است وجمله n ام آنها را بنویسید.

۵ ، ۸ ، ۱۱ ، ۱۴ ، ....

۴ ، ۱۰ ، ۱۶ ، ۲۲ ، ...

۱۰ ، ۱۵ ، ۲۰ ، ۲۵ ، ...

۱۶) اگرهشت نفر دریک جلسه بایکدیگر ملاقات کنند ودوبه دو باهم دست دهند عمل دست دادن چند بار تکرار می شود؟

۱۷) مجموع سن سه نفر ۱۱سال و حاصل ضرب سن آنها ۶۴سال است. سن نفر متوسط چقدر است؟

۱۸) درصفحه شطرنج چند مربع وجود دارد؟

۱۹) ۴درصد پولی را خرج کرده ایم ۴۵۰تومان برایمان باقی مانده است ،کل پول چقدر بوده است؟از راهبرد ۲رسم شکل استفاده کنید

۲۰) یک باغبان در $\frac{۱}{۵}$ باغش درخت سیب و در نیمی از باقی مانده ی باغ درخت پرتقال کاشته است اگر تعداد درختان پرتقال ۵۰ عدد باشد با راهبردی مناسب تعداد کل درختان را پیدا کنید.

@GamBeGam_Darsi

نمونه سوالات فصل دوم

۱)درستی ☑یا نادرستی ☒عبارتهای زیر رامشخص کنید .

الف) حاصل ضرب هر دو عدد منفی عددی منفی است.

ب)قرینه ی ، قرینه ی هر عدد برابر با خود عدد است.

پ)تمام اعداد صحیح منفی از صفر کوچکتر ند.

ت)حاصل جمع دو عدد منفی همواره یک عد دمثبت است.

ث)قرینه ی اعداد منفی همان اعداد طبیعی هستند.

چ)کوچکترین عدد صحیح منفی سه رقمی عدد ۹۹۹-است .

۲) در جای خالی عدد یا کلمه مناسب بنویسید.

الف) در تفریق اعداد صحیح عدد اول با ..... عدد دوم جمع می شود.

ب)حاصل ضرب هر عدد مثبت در عدد منفی عددی ..... است.

پ)حاصل عبارت ۵-۴-۳-۲-۱-برابر با عدد ..... است.

ت) بزرگترین عدد صحیح منفی دو رقمی عدد ..... است.

ث)حاصل تقسیم هر عدد مثبت بر عدد منفی عددی ..... است .

۳) گزینه صحیح را انتخاب کنید.

*)فاصله عدد ۷با قرینه خود چند واحد است؟

الف) ۷واحد ب)۸واحد ج) ۱۴واحد د)صفر

*)قرینه عدد ۴ نسبت به عدد ۱-کدام عدد است؟

الف) ۴- ب)۶- ج) ۵- د)۳-

*)دریک روز پاییزی دمای هوای لاهیجان ۳درجه بالای صفرودرهمان روزاردبیل ۸درجه سردتراز لاهیجان بود میانگین دمای دوشهر کدام است؟

الف) ۵- ب) ۱۱ ج)۲- د) ۱-

*) حا صل عبارت (۸-۳) برابر است با :

الف) ۵+ ب)۵- ج) ۱۱+ د)۱۱-

*) اگر دمای هوای شهر مشهد ۴درجه زیر صفر و دمای هوای بیر جند ۵درجه سردتر از مشهد است دمای هوای بیر جند برابر است با :

الف) ۳- ب) ۹- ج) ۳+ د) ۹+

*)حاصل عبارت زیر کدام است؟

$$-۱ - ۳ - ۵ - ۷ - \cdots - ۷۹$$

الف) ۶۲۴۱- ب)۶۴۰۰- ج)۱۷۶۴- د)۱۶۰۰-

*)حاصل عبارت زیر کدام است؟ $(-۲۱ + ۲) \times (-۲۱ + ۳) \times \ldots \times (-۲۱ + ۹۸) \times (-۲۱ + ۹۹)$

الف)۱۹-×۱۸-×۱۷-×...×۷۸ ب)صفر ج) ۱ د)۱-

@GamBeGam_Darsi

*)حاصل عبارت زیر کدام است؟

۴۳ + ... + ۲ + ۱ + ۱ − ... − ۴۳ − ۴۴ − ۴۵−

الف) ۸۹− ب)۸۹ ج) صفر د) ۴۵−

*)حاصل عبارت (۶×۳)÷۱۸- برابر است با :

الف) ۱+ ب)۱۶− ج)۱۶+ د)۱−

*)حاصل عبارت مقابل کدام است؟ ۹۸+۹۷+ ... -۹۷-۹۸-۹۹-

الف) صفر ب)۹۸− ج)۹۹- د)۹۹

*)حا صل عبارت (۱۶−۱۲)×۲+۲۰−برابر است با :

الف) ۲۸ ب) ۱۲− ج) ۱۲ د) ۲۸−

*)کدام یک از مجموعه های زیر مجموعه اعداد صحیح می باشد؟

الف) { ..... ، ۳ ، ۲ ، ۱ } ب) {....،۳، ۲ ، ۱ ، ۰ } ج) {....،۱ ، ۰ ، ۱- ،.....} د) { ..... ، ۳- ، ۲- ، ۱- }

*)حاصل عبارت [(۱+۳×۴−۱۵)۲+۳]۴−۷ کدام است ؟

الف) ۵۱۰ ب) ۶۰ ج)۸۵− د)۳۷−

۴)حاصل جمع وتفریق های زیر را بدست آورید؟

(۲۹ -) + (۵۴-) = (۱۳ -) + (+۲۴) =

(۴۳-) - (+۷۷) = (۸۷-) - (۶۱ -)=

(+۱۹) - (+۱۳) = (۱۳ -) - (۷ -) =

(۱۷ -) + (۵ -) = (+۱۹)+(+ ۱۳) =

۵)حاصل عبارتهای زیر را بدست آورید.

۴-۴[۲۳-(۴×۸)+۷] = -۱۵+۷×۳-۱۲=

[۶- -(+۲۲)] × [(۳۶-) ÷ (۹-)] =

[(۱۲ -) ÷ (۲-)] × [۸- -(۲۴ -)] =

[(۱۲-)-(۷-)]÷[(۵-)+(+۱۰)] =

[(۴۵-)-(۱۵-)] ÷ [(۲-)×(+۳)]=

(۲ × ۳) ÷ [(۱-)-(۴۳-)] = -۲۴+۱۲-۳۵-۵۴=

-۴۳-۲۱+۳۵-۲۴ = ((-۳۶)-(-۵۴)) ÷ (۱۵-۲۴) =

@GamBeGam_Darsi

$[۲-(-۱۶)-(+۴)] \div (-۷) =$

$(-۱-۹-۱۴) \div (-۲\times۴) =$

$۲(۳(۴(۵-۶)+۳)+۲) =$

$۷-۳(۱-۵(۲-۴)-۹) =$

$۹-۴\times(۵+۳)\times(۱۵-۷\times۲+۳) =$

$-۵-(-۴(-۳-۲)-۱) =$

$۵-۱۰+۱۵-۲۰+۲۵-۳۰+\cdots+۱۹۵-۲۰۰ =$

۶/۱)دمای هوای لنگرود در یک شبا نه روز حد اکثر ۱۲درجه بالای صفر وحداقل ۴درجه زیر صفر بود میا نگین دمای هوای لنگرود چند درجه بوده است ؟

۶/۲) در یک روز زمستانی دمای هوای شهر تهران ۸درجه زیر صفر و دمای تبریز در همان روز ۴درجه سر دتر از تهران است دمای هوای تبر یز چند در جه است ؟ میا نگین دمای تبریز وتهران را بدست آورید ؟

۶/۳) در یک روز دمای هوای همدان ۱۲ـ و دمای هوای اردبیل ۱۷ـ درجه بوده است هوای اردبیل چند درجه سر دتر از همدان بوده است ؟

۷)) در جای خالی عدد مناسب بنویسید .

$(-۲۵)-(\quad)=-۴۲$ $\qquad (\quad)+(-۳۳)=-۱۵$ $\qquad -۳۴-(\quad)=-۷۶$

$(\quad)\times(-۶)=-۵۴$ $\qquad (-۴۸)\div(\quad)=-۳$ $\qquad (-۳)\times(\quad)=+۵۷$ $\qquad (\quad)\times(-۳)=-۲۴$

۸)کسرهای زیر را به ساده ترین صورت بنویسید .

$$\frac{(-۴۵)\times(+۲۸)}{(+۲۱)\times(-۵۴)} = \qquad \frac{(-۵۴)\times۴۵}{(۳۵)\times(-۷۲)} =$$

@GamBeGam_Darsi

نمونه سوالات فصل سوم

۱) درجای خالی عدد یا کلمه مناسب بنویسید.

الف) اگر جمله ی n ام دنباله ی ۳n-۷ باشد جمله ی ششم آن برابر با عدد ..... می شود.

ب) جمله ی نهم عبارت ۲n-۵ برابر با ..... است.

پ)جمله nام دنباله ی ... و ۱۱ و ۷ و ۳ و ۱- برابر با ..... است.

ت)ضریب عددی عبارت $-۳xy$. عدد ..... است.

ث) ضریب عددی عبارت $\frac{ab}{۹}$ عدد ..... است.

ج) دو جمله ی $۴a$ − و $۳a$ با ..... هستند.

چ)مقدار عددی عبارت $-۳yx - ۷$ به ازای $x = ۲ , y = ۵$ عدد ..... است.

ح) مقدار عددی عبارت جبری $(-x) \times (-x) \times ۲xy$ به ازای $y = ۱$, $x = ۴$ برابر با عدد ..... است.

خ)محیط مثلث متساوی الساقین به اندازه ساق x و قاعده $۳y$ به صورت عبارت جبری ..... است.

د) یک تساوی جبری به ازای بعضی از مقادیر عددی به تساوی عددی تبدیل می شود ..... نامیده می شود.

ذ)عبارت $۴(۲x + ۳y - ۵) - ۱۲y + ۷x + ۱۵$ دارای ..... جمله است.

ر) جمله ی دهم الگوی عددی مقابل برابر با ..... است. ..... ، ۱۹ ، ۱۲ ، ۷ ، ۴

۲) گزینه صحیح را انتخاب کنید.

۲/۱) کدام جمله های زیر متشابه اند ؟

الف) ۳b و ۳a ب) ۳ab- و ۳a- ج) $۳a^۲$ و $۳a$ د) $-\frac{a}{۸}$ و ۳a

۲/۲) حاصل عبارت $۳(۲a - b) - ۲(۳a - ۲b)$ برابر است با :

الف) ۷b- ب) ۱۲a +b ج) b د) ۱۲a -b

۲/۳)جمله ی nام سری اعداد زیر کدام است؟

۹و ۱۴و ۱۹و ۲۴و ۲۹و ۳۴و ۳۹ و ...

الف) $۵n - ۴$ ب) $۵n + ۴$ ج) $۴n - ۵$ د) $۴n + ۵$

۲/۴)اگر جمله ی nام دنباله ای $۳n - ۱$ باشد جمله ی هشتم آن کدام است؟

الف) ۲۳ ب) ۱۰ ج) ۲۵ د) ۲

۲/۵)اختلاف جمله ی یازدهم وششم دنباله ی $۷n - ۴$ کدام است؟

الف) ۷۳ ب) ۳۸ ج) ۱۱۱ د) ۳۵

مجموع محیط و مساحت مستطیلی به طول x و عرض y برابر است با :

الف) $xy + x + y$ ب) $۲xy + x + y$

ج) $xy + ۲x + ۲y$ د) $۲xy + xy$

@GamBeGam_Darsi

کدام یک از عبارت های جبری زیر با جمله ی $۳x$ متشابه است؟

الف) $\frac{۵}{x}$ ب) $۲xy$ ج) $\frac{-۴x}{۷}$ د) $۹-x$

۲/۶)معادله مربوط به مسئله زیر کدام است؟

(از ۸برابر عددی ۵ واحد کم کرده ایم حاصل ۳برابر آن عدد شد آن عدد کدام است؟)

الف) $۵x-۸=۳x$ ب) $۸x-۵=۳x$ ج) $۸x-۵=۳$ د) $۵x-۸=۳$

۲/۷)ساده شده عبارت $۵x+y+x+۲y$ کدام است؟

الف) $۹xy$ ب) $۵x+۲y$ ج) $۶x+۳y$ د) $۶x+۲y$

به تساوی رو به رو، مقدار x کدام است؟ $\frac{۳}{۲x-۱}=\frac{۷}{۳x+۶}$

۱) $\frac{۷}{۵}$ ۲) $\frac{۱۱}{۵}$ ۳) ۳ ۴) ۵

قرینه ی عبارت $-۳x(۲+۵a)+y$ کدام است؟

۱) $+۳x(-۲-۵a)-y$ ۲) $+۳x(۲+۵a)-y$

۳) $+۳x(۲+۵a)+y$ ۴) $۳x(۵a-۲)-y$

۳)عبارتهای جبری زیر راساده کنید.

$-۱۲x+۱۵y+۱۷x+y=$

$۳(۴a+۳b)-۶(۲a+۵b)=$

$-(-۳a)+(-۷b)-(-۸a)+۷b=$

$-۶a+۷b-۲(۳a+b)=$

$۹(x-x.x+۱)+۶x(۲x-۵)+۱۶=$

$۸(a-۳y)+۴(-۲a+۵y)=$

$۳p-(-۵)p+۷t-۶t+۵t-۱۴+۹=$

$۳(x-۲y)-x+۶y=$

۴) جدول های زیر را کا مل کنید.

x	-۱	۰	۲	۳
۴x-۷				

@GamBeGam_Darsi

x	-۳	-۲	۲	۴
-۲ x+۸				

۵)عبارتهای کلامی زیر را به جبری بنویسید.

نه تا کمتر از سه برابر عددی

هفت واحد بیشتر از حاصل تقسیم عددی بر هشت

پنج تا بیشتر از ثلث عددی

شش تا واحد کمتر از نصف عددی

۶)مقدار عددی عبارتهای جبری زیر را به ازای مقادیرداده شده بدست آورید.

$a(۲b-a)=$ $\qquad$ $a=-۲\ ,b=۱$

$۲(-۳c+۲b+a)=$ $\qquad$ $c=-۱\ ,b=\frac{۱}{۲}\ ,a=۰$

$\frac{۵a+۷}{۲b-۱}=$ $\qquad$ $a=-۳\ ,b=-۵$

$(۵b+۴a)\div b=$ $\qquad$ $b=۴\ ,a=-۳$

۷) مقدار عددی عبارتهای جبری زیر را به ازای مقادیرداده شده بدست آورید. (ابتدا هرعبارت را ساده کنید)

$۵(x-۳)+۲(۳x+۱)=$ $\qquad$ $x=-۳$

$۶(۲y+x)-۴(۳y-۵x)=$ $\qquad$ $x=۵$

۸)مقدار عددی عبارت زیر را به ازای $x=-۳$ و $y=۴$ حساب کنید.

$\frac{-۸x+۳}{۵x+۲y}$

۹)معادلات زیر را حل کنید

$۸x=۳x-۱۰$ $\qquad$ $۵x-۲=۴x+۶$ $\qquad$ $۷x-۵=۲x$

$۴x=۲x+۶$ $\qquad$ $۳x+۲=-۴x+۹$ $\qquad$ $۵x-۲=۸x+۱$

@GamBeGam_Darsi

$۲x - ۷ = ۵ + ۴x$ $\qquad$ $۹a - ۱ = a - ۱۷$ $\qquad$ $-۳x - ۱۵ = -۸x + ۵$

$\frac{۴x-۶}{۲} + ۳x = ۱۱ - ۲x$ $\qquad$ $\frac{x-۱}{۳} = x - ۳$ $\qquad$ $\frac{۸x-۳}{۵} = \frac{۳x+۵}{۲}$

۱۰) مینا برای خرید ۷ دفتر چه ۵۲۰۰ تومان به فروشنده داد و ۳۰۰ تومان پس گرفت . قیمت هر دفتر چه چقدر است ؟

۱۱) زهرا برای خرید ۹دسته گل رز ۱۰۰۰۰ تومان به فرو شنده داد و قرار شد ۸۰۰ تومان دیگر نیز به پر دازد قیمت هر دسته گل چقدر است ؟

۱۲) فاطمه یک کتاب ۱۸۰ صفحه ای را روز ی ۱۴صفحه مطا لعه کرد و۱۲ صفحه با قی ماند او چند روز مطالعه کرده است ؟

۱۳)از چهار برابر عددی دوازده واحد کم کرده ایم حاصل پنج برابر همان عدد شده است آن عدد چیست؟

۱۴)اگر عدد ۷۲ رابه سه قسمت متناسب با عددهای ۲و۴و۶ تقسیم کنیم کوچکترین قسمت برابرچه عددی است؟

۱۵) مجموع سه عدد زوج متوالی ۲۷۰ شده است آن اعداد کدامند؟

۱۶)مقدارعددی عبارت $۸x - ۹$ به ازای چه مقداری از x برابر با ۳ شده است؟

۱۷) آیا $x=۳$ جواب معادله ی $\frac{x-۲}{۳} - \frac{x-۱}{۵} = \frac{۱}{۱۵}$ است ؟ چرا؟

۱۸)آیا $x = ۲$ جواب معادله ی $\frac{۳x-۵}{۲} + \frac{x+۷}{۳} = ۳/۵$ می باشد؟ چرا؟

@GamBeGam_Darsi

نمونه سوالات فصل چهارم

۱)درستی ☑یا نادرستی ☒عبارتهای زیر رامشخص کنید .

الف)پاره خط قسمتی از خط است که از دو طرف محدود می باشد.

ب)دو زاویه که مجموع آنها ۹۰ درجه باشد مکمل یکدیگرند.

پ)دو زاویه متقابل به رأس با هم مساویند.

ت)مستطیل یک چهار ضلعی منتظم است.

ث)دو زاویه ۵۳و۳۷درجه متمم یکدیگرند.

ج) درچند ضلعی های منتظم با افزایش ضلع ها زاویه ها کوچکتر می شوند.

چ) چند ضلعی محدب همان چند ضلعی گوژ است.

د) با سه پاره خط ۳و۴و۵ سانتی متر می توان یک مثلث رسم کرد.

ذ)شکل قابل انطباق با هم همنهشت هستند.

۲) در جای خالی عدد یا کلمه مناسب بنویسید.

الف)قسمتی از خط که از دو طرف بسته باشد ..... نام دارد.

ب) قسمتی از خط که از یک طرف بسته واز یک طرف باز باشد ..... نام دارد.

پ) ازدو نقطه .....خط راست و.....خط خمیده می گذرد.

ت)اگر روی یک خط ۱۲ نقطه باشد ..... پاره خط و ..... نیم خط تشکیل می شود.

ث)برای رسم کردن تمام قطرهای یک ۸ ضلعی باید ..... پاره خط رسم کرد

چ) دو زاویه که مجموع آنها ۱۸۰درجه باشد را زاویه ..... می گویند.

ج) دو زاویه که مجموع آنها ۹۰درجه باشد .....نامیده می شود.

ح) دوزاویه که در رأس مشترک واضلاع در امتداد وخلاف جهت هم باشند دوزاویه .....نام دارند.

خ)دوزاویه متقابل به رأس .....یکدیگرند.

د)دو زاویه ۷۵ و۱۰۵ درجه ..... یکدیگرند.

ذ)اگر مجموع دو زاویه متقابل به رأس ۲۱۰ درجه باشد اندازه هر یک ..... درجه است.

ر)به خط شکسته بسته که اضلاع همدیگر را قطع نکنند..... نامیده می شود .

ز)هر چند ضلعی تمام زاویه های آن کمتر از ۱۸۰درجه باشد چند ضلعی ..... نام دارد .

ژ) هر چند ضلعی که حداقل یک زاویه بزرگتر از ۱۸۰ درجه را داشته باشد را چند ضلعی ..... می گویند .

س) چند ضلعی تمام ..... باهم وتمام ..... با هم مساوی باشند را چند ضلعی منتظم می نامیم.

ش) مجموع زوایای داخلی هر مثلث .....درجه است .

@GamBeGam_Darsi

ص) چند ضلعی های منتظم به تعداد..... محور تقارن دارند .

ض) مجموع زوایای داخلی یک ۱۵ضلعی .....درجه است.

ط)اندازه هر زاویه داخلی ۸ضلعی منتظم ..... درجه است.

ظ) سه ضلعی منتظم ..... و چهار ضلعی منتظم ..... نا م دارد .

ع)درچند ضلعی های منتظم با افزایش ضلع زاویه ها ..... و شکل به ..... نزدیکتر می شود.

غ)مجموع زوایای داخلی یک ۹ضلعی برابر با .....درجه است .

ف)تبدیل های ..... و..... و..... مساحت شکل را تغییر نمی دهند.

ق)دردوران ..... لازم نیست جهت دوران را مشخص کنیم.

۳)با توجه به شکل ها اندازه زاویه های خواسته شده را بنویسید.

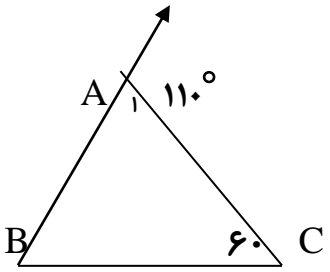

$\hat{A}_1$ ..... $\hat{B}$ = ...

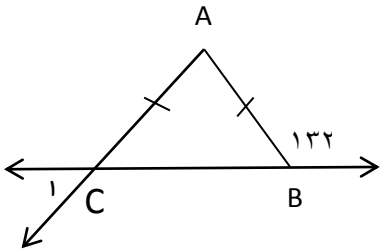

$\hat{C}_1$ ..... $\hat{A}$ = ...

۴)

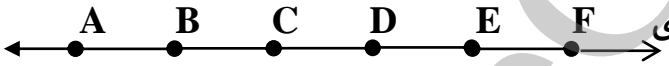

در شکل مقابل پاره خط AF به ۵ قسمت مساوی

تقسیم شده است با توجه به آن تساوی های زیر را کا مل کنید .

AF=....CD AE-DE=.... AC+CD+ ....=AF AD=....AF

۵)

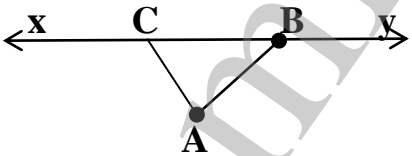

در شکل مقابل دو پاره خط ودو نیم خط نام ببرید .

زاویه ی A را با سه حرف نام ببرید.

@GamBeGam_Darsi

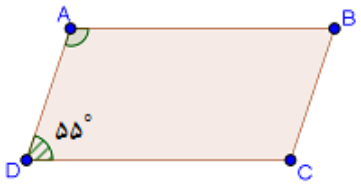

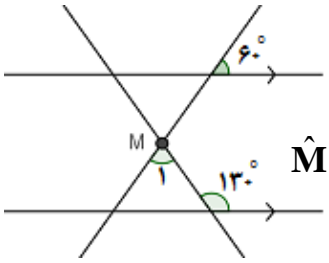

اندازه ی زاویه های خواسته شده را بنویسید.

$\hat{M}_۱ =$ ..... درجه

$\hat{A} =$ ..... درجه

$\hat{B} + \hat{C} =$ ..... درجه

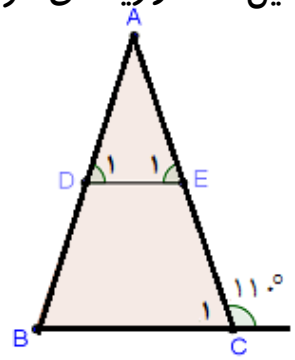

در شکل مقابل $DE \parallel BC$ **است. با توجه به این که می دانیم مثلث متساوی الساقین است،زاویه های خواسته شده را بنویسید.**

$\hat{D}_۱ =$..... , $\hat{E}_۱ =$.....

$\hat{B} =$..... , $\hat{A} =$.....

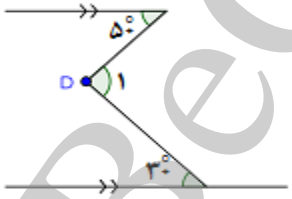

اندازه ی زاویه ی $D_۱$ **را به دست آورید.** °

$\hat{D}_۱ =$ ..... درجه

@GamBeGam_Darsi

۶)

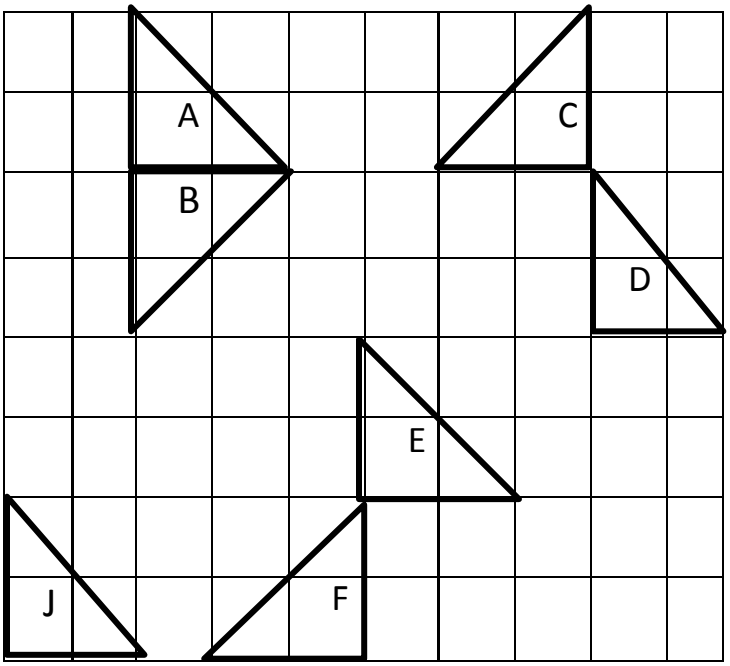

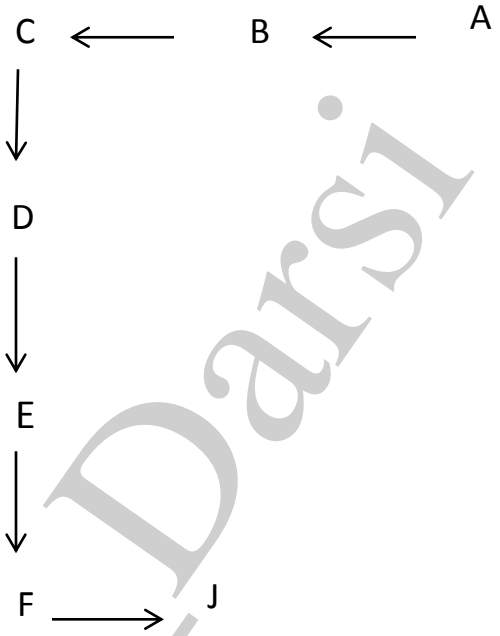

هر شکل با یک تبدیل به شکل بعدی شده است وشسکل ها مساوی هستند روی هر فلش نوع تبدیل را مشخص کنید.

۷)

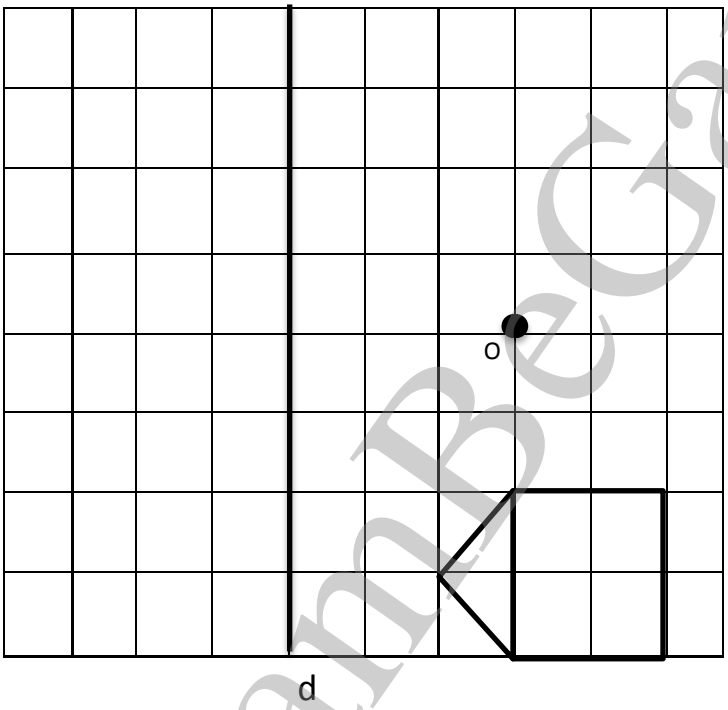

شکل رسم شده را ۱۸۰درجه حول نقطه ی O دوران دهید وشکل حاصل را نسبت به خط d قرینه کنید

@GamBeGam_Darsi

نمونه سوالات فصل پنجم

۱)درستی ☑یا نادرستی ☒عبارتهای زیر رامشخص کنید .

الف)تعداد شمارنده های هر عدد بزرگتر از یک همیشه زوج است.

ب)عدد ۶۰ دارای سه شمارنده اول است .

پ)هر عدد طبیعی بزرگتر از یک حداقل یک شمارنده اول دارد.

ت)عدد ۷ تنها شمارنده اول عدد ۲۱ است .

ث) ۹۱ عددی اول است .

ج) اگر a شمارنده ی b و b شمارنده c باشد پس a شمارنده cهم است.

چ)هر عدد شمارنده خودش است.

ح)اگر a عددی اول باشد ب.م.م a با هر عدد دیگر برابر با یک می شود.

خ)ب.م.م دو عدد a,b شمارنده دو عدد a,b است.

د)کوچکترین مضرب هر عدد خود عدد است.

ذ)ششمین مضرب عدد ۴ عدد ۲۴ است.

۲) در جای خالی عدد یا کلمه مناسب بنویسید.

الف)عدد ۱۴۴ دارای ..... شمارنده اول است..

ب)هر عدد طبیعی که دقیقاً دو شمارنده داشته باشد عددی ..... است .

پ)کوچکترین شمارنده هر عدد ..... است.

ت)عدد ۵ یک ..... عدد ۳۰ است.

ث) عدد طبیعی ..... شمارنده اول ندارد .

ج) مجموع دوعدد اول اگر فرد باشد یکی از آنها عدد ..... است.

چ)ک.م.م دوعدد اول برابر با ..... آنها است.

ح)اگر عددی برعدد دیگر بخش پذیر باشد ب. م.م آنها ..... و ک.م.م آنها ..... است.

خ)ب.م.م دو عدد ..... هردو عدد است.

۳) به سوالات زیر پاسخ کوتاه دهید.

۱) کوچکترین عدد مرکب عدد چه عددی است؟..... .

۲) بزرکترین عدد اول یک رقمی چه عددی است؟..... .

۳) مجموع اعداد اول یک رقمی برابر با چه عددی است؟..... .

۴)هر عدد طبیعی که بیش از دو شمارنده داشته باشد چه عددی است؟..... .

۵)حاصل ضرب هر دوعدد اول چه عددی است؟..... .

@GamBeGam_Darsi

۴) گزینه صحیح را انتخاب کنید.

۴/۱) کدامیک از اعداد زیر اول است ؟

الف) ۱۴۳ ب) ۵۱ ج) ۹۱ د) ۱۰۷

۴/۲)در مجموعه $A=\{۱،۹۱،۶۷،۹۳،۸۳\}$ چند عدد اول وجود دارد ؟

الف) ۱ ب) ۲ ج)۳ د) ۴

۴/۳)کدام دسته از اعداد زیر شمارنده های اول عدد ۴۲ است ؟

الف) ۵،۳،۲ ب) ۱۴،۵،۳ ج) ۷،۵،۲ د) ۷،۳،۲

۴/۴)کدامیک از اعداد زیر تعداد شمارنده های آن فرد است؟

الف) ۶۴ ب) ۸۰ ج) ۹۱ د) ۲۷

۴/۵)ب.م.م دوعدد ۲۸ و ک.م.م آنها ۸۴۰ می باشد اگر یکی از آنها ۱۴۰ باشد عدد دیگر کدام است؟

الف) ۸۴ ب) ۱۶۸ ج) ۷۰ د) ۲۸۰

۴/۶)کدام جفت از اعداد زیر نسبت به هم اول نیستند؟

الف)۱۲و۱۳ ب)۷و۱۱ ج)۹و۶ د)۲۴و۳۵

۴/۷) چند عدد اول دورقمی می توان یافت که مضرب ۲۳ باشد؟

الف) هیچ ب) یک عدد ج) دو عدد د)سه عدد

۴/۸) حاصل عبارت $\frac{[(۴۸,۲۴),۵]}{[۱۸,۱۲]}$ چیست؟

الف) $\frac{۳}{۲}$ ب) ۸۴۰ ج) $\frac{۱۰}{۳}$ د)۸

۴/۹)عدد ۱۸۰۱۸ چند شمارنده غیر اول دارد؟

الف)۴۸ ب)۴۲ ج)۴۳ د)۵

۱/۱۰) عدد ۲۷۰۰ چند شمارنده اول دارد؟

الف)۳۶ ب)۳۳ ج)۳۲ د)۳

۱/۱۱) عدد ۹۰۰۹ چند شمارنده غیر اول دارد؟

الف)۲۴ ب)۱۹ ج)۲۰ د)۵

۵) شمارنده های اول اعداد زیر را بنویسید .(روش تجزیه)سپس آنها را به صورت ضرب اعداد اول بنویسید

۲۸۰ ۳۶۰

۶)با توجه به عدد مقابل $a = ۳\times۱۰\times۲۱$

الف) این عدد چند شمارنده اول دارد؟آنها را بنویسید

ب)۳شمارنده دیگر این عدد را بنویسید که اول نباشد.

۷) عدد ۲۸۸ را به روش درختی به عامل های اول تجزیه کنید.

@GamBeGam_Darsi

۸)می خواهیم یک طرف دیوار حیاط مدرسه مستطیلی به ابعاد ۳۰در ۱۸ را با کاشی های مربع شکل شطرنجی کنیم اضلاع مربعها به چه اندازه های می تواند باشد . بزرگترین مربع ضلعش چقدر است؟

۹) مینا هر ۵روز یک بار از پدرش پول توجیبی می گیرد وبردارش سینا هر ۳روز یک بار اگر هر در روز ۳۰ام دی با هم شروع به پول گرفتن کنند در چه روزهای از ماه بهمن با هم دوباره پول می گیرند؟

۱۰) دانش آموزان یک کلاس ۶کروه ۳نفره ودانش آموزان کلاس دیگر به ۱۱گروه ۲نفره تقسیم شده اند اگر این دو کلاس با هم بخواهند به گروههای مساوی تقسیم شوند چند گروه تشکیل می شود واعضای هر گروه چند نفر می شود؟

۱۱)تساوی های زیر را کامل کنید .(به روش تجزیه)

(۵۲,۲۰) =　　(۱۰۸,۷۲) =

[۵۲,۲۰] =　　[۱۰۸,۷۲] =

(۲۱۰,۱۲۰) =　　(۱۰۲,۱۶۱) =

[۲۱۰,۱۲۰] =　　[۱۰۲,۱۶۱] =

۱۳)کسرهای زیر را به کمک تجزیه اعداد صورت ومخرج ساده کنید.

$\frac{۱۴۷}{۲۱۰} =$　　$\frac{۷۵}{۲۲۵} =$

۱۴)اعداد کمتر از ۲۰۰ که فقط شمارنده اول آنها فقط ۳ و ۵ می باشد را بنویسید.

۱۵) اعداد اول کمتز از ۱۰۰۰ که مجموع ارقام آنها ۲ باشد چه اعدادی هستند؟

۱۶)حاصل عبارتهای زیر رابدست آورید.

(۱۵ , ۳)×۵-[۴ , ۵]÷۱۰=　　(۲۴ , ۱۲)+[۲۴ , ۱۲]=

([۳۵ , ۷۰] , ۱۴)=　　$\frac{[۴ , ۵]\times۳-(۲ , ۳)}{۱۵} =$

۱۷) دریک توالی عددی عددها ۴تا۴تا اضافه می شوند واز عدد ۳ شروع می شوند.درتوالی عددی دیگر عددها از ۱شروع می شود و۶تا۶تا اضافه می شود .اولین دومین عدد مشترک این دوتوالی چه اعدادی هستند؟

۱۸)اگر اعداد ۱۸و۲۱ دو شمارنده یک عدد باشند ۴شمارنده دورقمی دیگر آنرا بنویسید.

۱۹)کدامیک از اعداد زیر اول نیست .چرا؟

۱۳۱ و ۱۲۱و ۱۰۱و ۹۱و ۷۱ و ۵۱ و ۲۱ و ۱

@GamBeGam_Darsi

نمونه سوالات فصل ششم

۱) در جای خالی عدد یا کلمه مناسب بنویسید.

الف) اجسام حجم دار درحالت کلی ..... و ..... هستند.

ب) حجم های هندسی به شکل های ..... و ..... و ..... هستند.

پ)هر منشور دارای ..... مساوی وبدنه منشور از ..... تشکیل شده است.

ت)بدنه هر منشور را ..... منشور می نامیم.

ث) درهر منشور محل برخورد هر دو سطح را ..... می نامیم.

ج) درهر منشور به محل برخورد سه سطح را ..... می نامیم.

چ)منشوری که قاعده آن دایره باشد ..... نامیده می شود.

ح)یک منشور که قاعده ان مثلث باشد را منشور ..... می نامیم .

خ)یک منشور ۸پهلو دارای .....راس و ..... یال می باشد

د) اگر منشوری دارای ۲۴ رأس باشد دارای ..... یال است.

ذ) یک منشور ..... دارای ۵۴ یال است.

ر) حجم هر منشور برابر با .....ضربدر ..... است.

ز) مساحت جانبی هر منشور برابر با ..... ضربدر ..... است.

ژ) مساحت کل هر منشور برابر با ..... + ... است.

س) اگر مستطیلی را حول یک ضلع خود دوران دهیم ..... پدید می آید.

ش) اگرمستطیلی را حول طول آن دوران دهیم طول مستطیل .....استوانه وعرض مستطیل ..... آن است.

ص) اگر مستطیلی را حول عرض دوران دهیم حجم ..... خواهد داشت.

ض) منشوری که تمام سطح های آن مربع باشد ..... نام دارد.

ط) مساحت جانبی مکعبی به ضلع a برابر با ..... است.

ظ) مساحت کل مکعبی به ضلع a برابر با ..... است.

۲)مکعب مستطیلی است که طول وعرض وارتفاع آن به ترتیب ۱۰ و ۶ و ۸ متر می باشد .

الف) گنجایش این مکعب چقدر است ؟

ب) مساحت جانبی این مکعب مستطیل را بدست آورید .

۳) مساحت کل ومساحت جانبی مکعبی به ضلع ۰/۵ متر را بدست آورید.

۴) قاعده منشوری لوزی است که اندازه هر ضلع آن ۶متر می باشد اگر ارتفاع منشور ۵متر باشد . مساحت جانبی این منشور را بدست آورید .

@GamBeGam_Darsi

۵) کارتنی داریم به ابعاد ۴۰و۲۴و۱۶ متر ، می خواهیم جعبه های به ابعاد ۵و۳و۲ متر را در درون آن جـاسازی کنیم .چند جعبه را می توانیم در درون آن جا دهیم ؟

۶) منبع آبی است به شکل استوانه که شعاع قاعده آن ۲متر وارتفاع آن ۳/۵ متر . گنجایش این منبع چقدر است

۷)

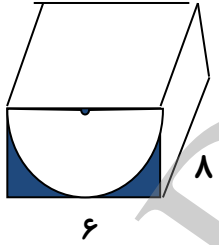

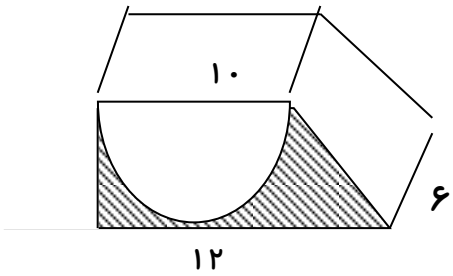

حجم شکل مقابل را بدست آورید.

۸) چاهی را به عمق ۸متر وبه شعاع دهانه ۰/۵متر گنده ایم وخاک آن را در زمین ریختیم و خاک ۱/۲برابرشده است اگراین خاک را به شکل مکعب مستطیل به ابعاد ۲ و ۵ متر درآوریم ارتفاع مکعب چقدر می شود؟

۹) مستطیلی به ابعاد ۶و۸ سانتی متر را حول طول آن دوران داده ایم .

الف) حجم جسم حاصل از دوران را بدست آورید ؟

ب) مساحت جانبی آن را بدست آورید؟

۱۰) ستونی است به شکل منشور هفت پهلو که قاعده آن هفت ضلعی منتظم به اضلاع ۰/۸متر می خواهیم بدنه این ستون را رنگ آمیزی کنیم به چندمترمربع رنگ نیاز است؟

۱۱) منبع آب است به استوانه به قطر دهانه ۱/۲متر وارتفاع ۴متر .

الف) گنجایش این منبع را بدست آورید؟

ب) مساحت جانبی این منبع چقدر است؟

ج) مساحت کل این منبع چقدراست؟

۱۲) ازیک شیر که در هر دقیقه ۸۰لیتر آب وارد حوضی به ابعاد ۲۴ و ۲۵ و ۱۶متر می شود .این حوض پس از چند ساعت پر خواهد شد؟

@GamBeGam_Darsi

نمونه سوالات فصل هفتم

۱) در جای خالی عدد یا کلمه مناسب بنویسید.

الف) عدد $\sqrt{۱۰}$ بین دو عدد صحیح متوالی ..... و ..... قرار دارد.

ب) ریشه های هر مثبت ..... یکدیگرند.

پ) حاصل عبارت $\sqrt{۲۵ - ۱۶}$ برابر با ..... است.

ت)حاصل عبارت $-۴^{۲}$ برابر با عدد ..... است.

ث) حاصل توانی عبارت $۲^{۵} \times ۸^{۲} \times ۴^{۵}$ برابر ..... است

۲) گزینه صحیح را انتخاب کنید.

*) مقدار عبارت $۹^{۲} - (۹ \times ۲^{۳})$ برابر است با :

الف) ۸۱ ب) ۷۲ ج) ۹ د) ۱۸

*) مجذور عدد ۰/۴ برابر است با :

الف) ۱/۶ ب) ۰/۱۶ ج) ۰/۰۱۶ د) ۰/۰۴

*) مکعب عدد $(۱\frac{۱}{۲})$ برابر است با :

الف) $\frac{۲۷}{۸}$ ب) $\frac{۹}{۴}$ ج) $\frac{۹}{۶}$ د) $\frac{۸}{۲۷}$

*) تفاضل مجذور ومکعب عدد (۰/۳) برابر است با :

الف) ۰/۰۹ ب)۰/۱۸ ج)۰/۰۲۷ د) ۰/۰۶۳

*) مقدار عبارت $۴^{۲} - (۰/۴)^{۲}$ برابر است با :

الف) صفر ب) ۱۶/۱۶ ج) ۱۵/۸۴ د) ۷/۲

*)۶۴برابر عدد $۲^{۱۰}$ برابر است با :

الف) $۲^{۶}$ ب)$۲^{۱۶}$ ج) $۱۲۸^{۱۰}$ د) $۲^{۴}$

*) ۲۷برابر عدد $۳^{۶}$برابراست با :

الف) $۸۱^{۶}$ ب) $۳^{۳}$ ج) $۳^{۹}$ د) $۳^{۱۸}$

*) حا صل عبارت $x^{۵} \times x \times x^{۳}$ به صورت تواندار برابر است با :

الف) $x^{۸}$ ب) $x^{۹}$ ج) $x^{۱۵}$ د) $x^{۲}$

*) مقدار عددی عبارت $-۲xy - y^{۳}$ به ازای $y = -۱, x = ۴$ برابر است با :

الف) ۹ ب) ۹- ج) ۷ د) ۷-

@GamBeGam_Darsi

*) مقدار عددی عبارت $x^{۲} + y^{۲} -$ به ازای $x = ۳$ و $y = ۲$ کدام است ؟

الف) ۵- ب) ۵ ج) ۱۳- د) ۱۳

*) مساحت مربعی به ضلع $۵x$ به صورت عبارت جبری برابر است با :

الف) $۵x^{۲}$ ب) $۲۰x$ ج) $۲۵x$ د) $۲۵x^{۲}$

*) مساحت مر بعی ۰/۳۶ متر مربع می با شد اندازه ی ضلع مر بع برابر است با :

الف) ۴ ب) ۰/۶ ج) ۶ د) ۹

*) مسا حت مر بعی ۰/۶۴ متر مربع است اندازه محیط آن برابر است با :

الف) ۰/۸ ب) ۰/۰۸ ج) ۳/۲ د) ۰/۳۲

*) حاصل عبارت $\sqrt{۶۴+۳۶}$ کدام است؟

الف) ۱۰ ب) ۱۴ ج) ۸ د) ۶

*) از عددی دو بار جذر گرفته ایم حاصل ۵ شده است آن عدد کدام است؟

الف) ۲۵ ب) ۱۲۵ ج) ۱۵ د) ۶۲۵

۳) درستی یا نادرستی هریک از رابطه های زیر باذکر دلیل بیان کنید.

$\sqrt{\frac{۶۴}{۱۶}} = \frac{\sqrt{۶۴}}{\sqrt{۱۶}}$ $(۷ - ۵)^{۲} = ۷^{۲} - ۵^{۲}$

$(۵ \times ۲)^{۳} = ۵^{۳} \times ۲^{۳}$ $(۵ + ۳)^{\circ} = ۳^{\circ} + ۵^{\circ}$

۴)مقدار تقریبی جذرهای زیر را بدست آورید.

$\sqrt{۵۵}$ $\sqrt{۴۳}$ $\sqrt{۶۱}$ $\sqrt{۲۳}$

۵) حاصل عبارتهای زیر را به صورت یک عدد تواندار بنویسید.

$۷^{۵} \times ۲۸^{۲} \times ۴^{۵} =$ $\left(\frac{۱۲}{۵}\right)^{۴} \times ۲/۴^{۳} \times \left(۲\frac{۲}{۵}\right)^{۲} =$

۶) ابتدا اعداد زیر را به صورت گسترده بنویسید سپس آنها را به صورت تواندار بنویسید.

۵۸۷۴۶ ۱۲۰۵۸۴

۷) اعداد زیر را به صورت ضرب اعداد تواندار بنویسید.

۲۷۰۰ ۹۰۰۹ ۵۷۶

@GamBeGam_Darsi

نمونه سوالات فصل هشتم

۱) در جای خالی عدد یا کلمه مناسب بنویسید.

الف)دوبردار اگر هم راستا وهم اندازه و ..... باشند قرینه یکدیگرند.

ب)دوبردار هم جهت و ..... و ..... با هم مساویند.

ج) قرینه ی نقطه ی $A = \begin{bmatrix} ۳ \\ -۵ \end{bmatrix}$ نسبت به محور طولها نقطه ی ..... است.

د) قرینه ی نقطه ی $B = \begin{bmatrix} -۴ \\ -۵ \end{bmatrix}$ نسبت به محور عرضها نقطه ی ..... است.

ه) قرینه ی نقطه ی $C = \begin{bmatrix} ۳ \\ ۷ \end{bmatrix}$ نسبت به مبدأ مختصات نقطه ی ..... است.

و) متناظر با هر بردار می توان ..... بردار قرینه ویا بردار مساوی رسم کرد.

ح) اگر $\overrightarrow{AB} = \begin{bmatrix} ۵ \\ -۳ \end{bmatrix}$ باشد مختصات بردار $\overrightarrow{BA}$ برابر با ..... است.

ط) هر نقطه که روی محور طول ها باشد عرض آن ..... است .

ی) هر نقطه که روی محورعرض ها باشد طول آن ..... است .

۲) گزینه صحیح را انتخاب کنید.

*) اگر نقطه ی $A = \begin{bmatrix} ۵ \\ -۲a+۱۰ \end{bmatrix}$ روی محور طول هاباشد مقدار a کدام است ؟

الف)۵- ب)۵ ج) $-\frac{۱}{۵}$ د) $\frac{۱}{۵}$

*) ابتدای برداری $\begin{bmatrix} -۵ \\ ۴ \end{bmatrix}$ و انتهای آن $\begin{bmatrix} ۳ \\ -۲ \end{bmatrix}$ می باشد مختصات بردار کدام است ؟.

الف) $\begin{bmatrix} -۸ \\ -۶ \end{bmatrix}$ ب) $\begin{bmatrix} +۸ \\ +۶ \end{bmatrix}$ ج) $\begin{bmatrix} +۸ \\ -۶ \end{bmatrix}$ د) $\begin{bmatrix} -۲ \\ +۲ \end{bmatrix}$

*) مختصات برداری $\begin{bmatrix} -۷ \\ +۴ \end{bmatrix}$ و انتهای آن $\begin{bmatrix} +۵ \\ -۶ \end{bmatrix}$ می باشد ابتدای بردار کدام است ؟

الف) $\begin{bmatrix} ۱۲ \\ -۱۰ \end{bmatrix}$ ب) $\begin{bmatrix} -۲ \\ -۲ \end{bmatrix}$ ج) $\begin{bmatrix} -۱۲ \\ +۱۰ \end{bmatrix}$ د) $\begin{bmatrix} -۱۲ \\ -۲ \end{bmatrix}$

۳) نقاط $A = \begin{bmatrix} -۱ \\ ۳ \end{bmatrix}$, $B = \begin{bmatrix} -۳ \\ -۲ \end{bmatrix}$ را روی دستگاه مختصات مشخص کنید.

بردار **AB**را رسم کنید ومختصات آنرا بنویسید . متناظر با بردار **AB** یک جمع بنویسید

۴) نقطه ی $A = \begin{bmatrix} +۴ \\ -۵ \end{bmatrix}$ را در دستگاه مشخص کنید.

این نقطه را با بردار $AB = \begin{bmatrix} -۷ \\ +۵ \end{bmatrix}$ به نقطه ی **B** انتقال دهید.

مختصات نقطه ی **B** را بنویسید و متناظر با بردار **AB**یک جمع بنویسید.

@GamBeGam_Darsi

۵) در دستگاه مختصات مقابل :

مثلث ABC با مختصات زیر را رسم کنید.

$$A=\begin{bmatrix}-۴\\+۴\end{bmatrix},B=\begin{bmatrix}۰\\+۱\end{bmatrix},C=\begin{bmatrix}-۲\\۰\end{bmatrix}$$

سپس این نقاط را با بردار انتقال $\begin{bmatrix}+۵\\-۶\end{bmatrix}$

انتقال دهید و مختصات نقاط جدید را بنو یسید .

۶) بردار $\overrightarrow{AB}=\begin{bmatrix}+۴\\+۲\end{bmatrix}$ ابتدا از نقطه ی $A=\begin{bmatrix}-۳\\۰\end{bmatrix}$

را رسم کنید و سپس متناظر با آن یک جمع بنویسید .

۷) نقطه ی $A=\begin{bmatrix}+۴\\-۳\end{bmatrix}$ را روی دستگاه مشخص کنید .

سپس این نقطه را با بردار $AB=\begin{bmatrix}-۵\\+۴\end{bmatrix}$ به نقطه ی B

انتقال دهید ومختصات نقطه ی B را بنویسید .

۸)

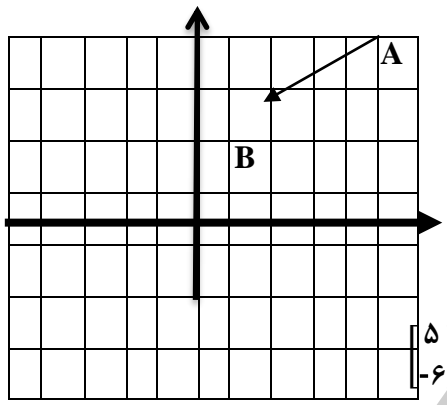

در شکل مقابل قرینه بردار AB را نسبت به

محور طول ها وعرض ها رسم کنید.

۹) الف) هریک از نقاط داده شده در کدام ناحیه مختصاتی قرار دارد.

$\begin{bmatrix}-۴\\-۵\end{bmatrix}$ $\begin{bmatrix}۳\\۵\end{bmatrix}$ $\begin{bmatrix}-۲\\۳\end{bmatrix}$ $\begin{bmatrix}۵\\-۶\end{bmatrix}$

ب)درجای خالی عدد مناسب بنویسید.

$\begin{bmatrix}\dots\\\dots\end{bmatrix}-\begin{bmatrix}-۷\\-۵\end{bmatrix}=\begin{bmatrix}۲\\۷\end{bmatrix}$ $\begin{bmatrix}\dots\\-۸\end{bmatrix}+\begin{bmatrix}۶\\\dots\end{bmatrix}=\begin{bmatrix}-۱\\۲\end{bmatrix}$

۱۰)مقدار a,b راطوری تعیین کنید که دوبردار زیر باهم مساوی باشند

$$\overrightarrow{AB}=\begin{bmatrix}۳a-۵\\۹\end{bmatrix} \quad و \quad \overrightarrow{CD}=\begin{bmatrix}۷\\۲b+۳\end{bmatrix}$$

۱۱) نقاط $A=\begin{bmatrix}-۱\\-۱\end{bmatrix}$, $B=\begin{bmatrix}-۶\\-۵\end{bmatrix}$ را روی دستگاه مختصات مشخص کنید .بردار AB را رسم کنید

سپس قرینه این بردار را نسبت به مبدأ مختصات رسم کنید ومختصات هریک را بنویسید.

@GamBeGam_Darsi

نمونه سوالات فصل نهم

۱) در جای خالی عدد یا کلمه مناسب بنویسید.

الف) علم جمع آوری وسازماندهی اطلاعات عددی وبررسی آنها را ..... می نامند.

ب) اطلاعات عددی را در آمار ..... گویند .

پ)انواع نمودارها در آمار ، نمودار ..... و ..... و ..... و ..... را می توان نام برد.

ت) برای بیان بیشترین یا کمترین مقدار از نمودار ..... می توان استفاده کرد.

ث) برای بیان میزان تغییرات داده ها از نمودار ..... می توان استفاده کرد.

ج)برای بیان مقدار تقریبی داده های خیلی بزرگ از نمودار ..... می توان استفاده کرد.

چ) اگربخواهیم یک سری داده ها را به صورت جزیی از کل بیان کنیم می توانیم از نمودار ..... استفاده کنیم

ح) احتمال آمدن پشت یا رو درپرتاب یک سکه برابر عدد ..... است .

خ) احتمال آمدن هر یک از اعداد ۱تا ۶ در پرتاب یک تاس عدد ..... است .

د) اگر سکه ای را n بار پرتاب کنیم احتمال آمدن رو یا پشت برابر با ..... است .

ذ) اگر n سکه را به طور همزمان پرتاب کنیم احتمال آمدن رو یا پشت برابر با ..... است.

۲) نمرات ریاضی دانش آموزی در شش ماه اول سال تحصیلی به صورت زیر بوده است

مهر ۱۷ ، آبان ۱۵ ، آذر ۱۹ ، دی ۱۴ ، بهمن ۱۸ ، اسفند ۱۵

جدول داده ها را تشکیل دهید ونمودار میله ای آن را رسم کنید.

۳) میزان دمای چند شهر دریک روز بهای به صورت زیر است.(دماها برحسب درجه وبالای صفر می باشد)

مشهد ۱۵، یزد ۱۸ ، تبریز ۸ ، تهران ۱۱ ، اهواز ۱۹ ، همدان ۹

جدول داده ها را تشکیل دهید ونمودار خط شکسته آن را رسم کنید.

۴) جدول زیر تعداد کتابهای موجود در کتابخانه ی مدرسه ای می باشد .

جدول را کامل کنید ونمودار دایره ای آن را رسم کنید.

نوع کتاب	علمی	داستانی	کمک درسی	مذهبی	متفرقه
تعداد	۸۰	۵۲	۹۸	۷۴	۲۶
درصد تقریبی					
کسر تقریبی با مخرج ۱۰					

۵) الف) اگر دوتاس ودو سکه را به طور همزمان پرتاب کنیم چند حالت پیش می آید ؟

ب) سکه ای را ۲۰بار پرتاب می کنیم چند حالت رخ می دهد واحتمال اینکه سکه رو بیاید چقدر است؟

پ) دو تاس را به طور همزمان پرتاب می کنیم احتمال اینکه یکی عدد ۵ ودیگری عدد ۲بیاید چقدر است؟

۶)برای هریک از احتمال های زیر مثالی بنویسید.

الف) احتمال رخ دادن کمتر از $\frac{1}{4}$ باشد.

ب) احتمال رخ دادن $\frac{5}{6}$ باشد.

پ)احتمال وقوع صفر باشد.

ت) احتمال رخ دادن $\frac{1}{6}$ باشد .

@GamBeGam_Darsi