نام :	بسمه تعالی	پایه : هفتم
نام خانوادگی :	آزمون نوبت اول ریاضی دوره اول متوسطه	تاریخ : 94/10/07
شماره لیست :	دبیرستان متوسطه اول وحدت رزینی	**مدت : 80 دقیقه**

ردیف	دانش منافقان در زبان او و دانش مومن در کردار است . رسول اکرم	
الف	درستی یا نادرستی عبارت های زیر را با «✓» یا «×» مشخص کنید . 1- حاصل عبارت (2-)- مساوی 2+ می شود . ○ 2- از دو نقطه فقط یک خط راست میگذرد . ○ 3- x=7 جواب معادله ی $\frac{x+8}{5} = 2$ می باشد. ○ 4- توپ فوتبال یک حجم منشوری است . ○	1
ب	جمله های زیر را کامل کنید . 1- جمع هر عدد با قرینه اش برابر .....می شود . 2-حاصلضرب عددی مثبت در عددی منفی یک عدد ..... می شود. 3- چند ضلعی که در آن همه ی ضلع های با هم و همه ی زاویه ها با هم مساوی باشند چند ضلعی ..... نامیده می شود. 4- هر مکعب مستطیل دارای ..... یال است .	2
پ	گزینه ی صحیح را انتخاب کنید . 1- مقدار عددی عبارت 3n+9+ به ازای n=-4 کدام است ؟ الف) 21○ ب) 21- ○ ج) 3- ○ د) 3+ ○ 2- جمله ی 3ab با کدام گزینه متشابه می باشد ؟ الف) 3a ○ ب) 3b-○ ج) ab- ○ د) 3abc ○ 3-کدام گزینه طبقه بندی انواع حجم را نشان می دهد ؟ الف) منشوری-کروی- هرمی○ ب) منشوری-کروی-مخروطی○ ج)هندسی- غیر هندسی ○ د) ترکیبی - هندسی ○ 4- با کدام یک از سه اندازه ی زیر نمی توان مثلث رسم کرد ؟ الف) 1و2و4○ ب) 2و3و4○ ج) 3و4و5 ○ د) 6و5و6 ○	2
ت	سوالات زیر را حل کنید. 1-به چند حالت ضرب دو عدد طبیعی 36 می شود ؟ در کدام حالت جمع، کمترین مقدار است ؟ عدد اول | عدد دوم | حاصل جمع	1
	2- سه عدد بعدی الگوهای زیر را بنویسید. 1و4و8و13و.....و.....و..... $\frac{1}{2}$ و $\frac{4}{5}$ و $\frac{10}{11}$ و.....و.....و.....	1

2

3-الف) حاصل عبارت مقابل را به روش ارزش مکانی به دست آورید.

+623-195=

صدگان	دهگان	یکان
+6	2	3
-1	9	5

ب) حاصل عبارت های مقابل را به دست آورید .

الف) $[+56 \div (-8)] + (-12 + 9) =$

ب) $(-9 + 6 - 1) \times (-8) =$

1

4-

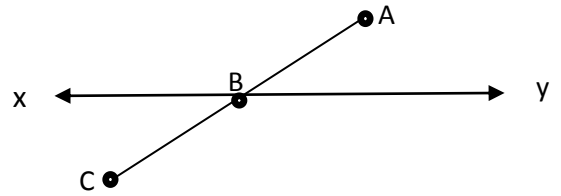

الف) در شکل زیر نام دو پاره خط و یک نیم خط را بنویسید.

ب) نتیجه گیری مقابل را کامل کنید.

$\left.\begin{matrix} BD = PS \\ PS = MN \end{matrix}\right\} \Rightarrow$.....=.....

1

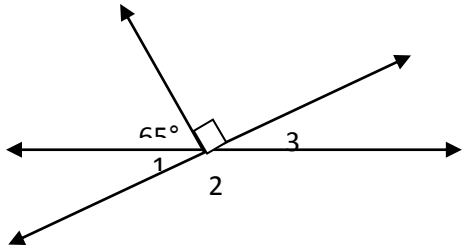

ج) در شکل مقابل اندازه زاویه های خواسته شده را به دست آورید .

$\hat{1}$ = $\hat{2}$ =

1

5-مثلثی با معلومات مقابل رسم کنید .

$\hat{A}$= 80° $\hat{B}$ = 30° AB=2/5cm

1

6-

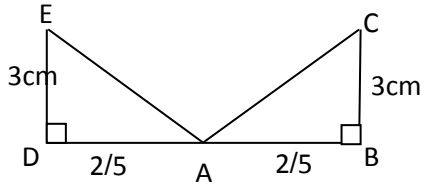

الف) با توجه به شکل دلیل همنهشتی دو مثلث ABC, ADE را بنوسید .

ب) تساوی روبه رو را کامل کنید. AE= .....

1	7-مساحت و محیط مستطیل مقابل را به صورت جبری بنوسید . S= P= 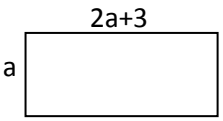 	
1	8-جمله ی n ام الگوی عددی مقابل را بنویسید . 1,3,5,7,...	
2	9-الف)عبارت جبری مقابل را ساده کنید. 3a+4$(2b-a)$+8b= ب) مقدار عددی عبارت مقابل را به ازای m=-3 به دست آورید. $(2m+1)(-4m)=$	
1	10- الف)معادله ی مقابل را حل کنید. $5(3x-2)=7x+6$ ب) مسئله ی مقابل را با تبدیل به معادله حل کنید. « از سه برابر عددی هشت واحد کم کرده ایم.حاصل برابر 22 شده است.آن عدد کدام است ؟	
1	11- توپی از ارتفاع 18 متری سطح زمین رها میشود و هر بار پس از زمین خوردن یک سوم ارتفاع قبلی بالا می آید ، پس از سه بار زمین خوردن چند متر حرکت کرده است؟	
1	12- در مزرعه ای تعدادی مرغ و گوسفند داریم اگر بدانیم تعداد مرغ و گوسفندها باهم برابر است و در کل 42 پا را بشماریم ، چند مرغ و چند گوسفند داریم؟	
20	پیروز باشید جمال زاده	